5-6 ROKOV

PRACOVNÝ ZOŠIT

Matematické predstavy predškoláka

Mária Tašková

Pracovný zošit pre 5-6 ročné deti vypracovaný podľa inovovaného Štátneho vzdelávacieho programu pre predprimárne vzdelávanie v MŠ

POČTY

ŠIKOVNÉ

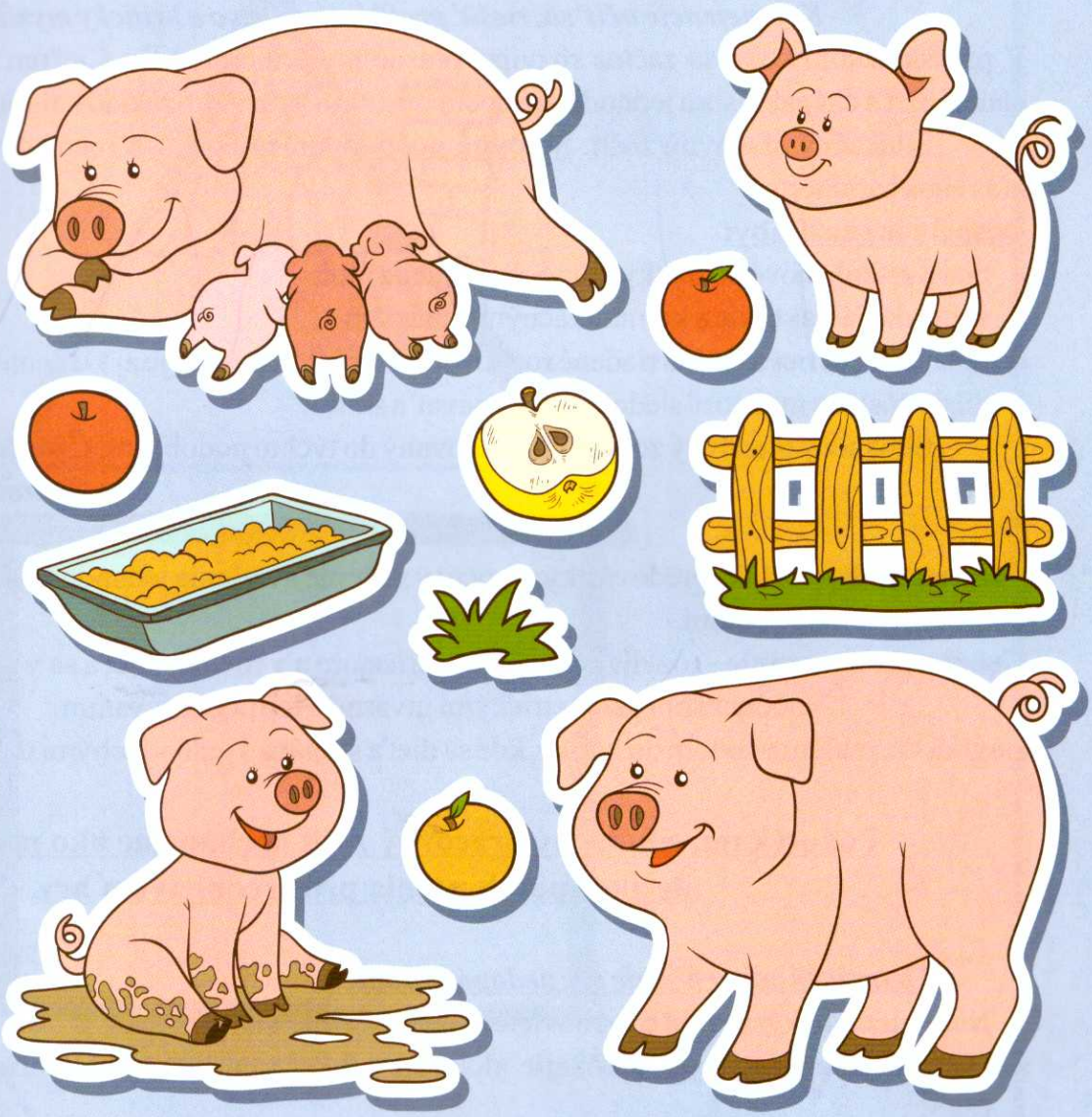

Meno:

PODĽA ŠVP - PREDPRIMÁRNE VZDELÁVANIE 22. edícia MAQUITA

ZOŠIT 2/4

Pracovný zošit ŠIKOVNÉ POČTY:

- rozvíja základy algoritmického myslenia
- učí dieťa chápať čísla a jednoduché operácie s nimi

Dieťa precvičuje:

- Čísla a vzťahy - počet v skupine a jednoduché úlohy súvisiace s počtom
- Geometria a meranie - orientáciu v priestore, jednoduché geometrické útvary
- Logika - jednoduché úlohy na rozmýšľanie

9 788082 210029

Pedagogické vydavateľstvo Maquita s.r.o.

Nakúpite on-line na www.predskolak.sk

GEOMETRIA A MERANIE

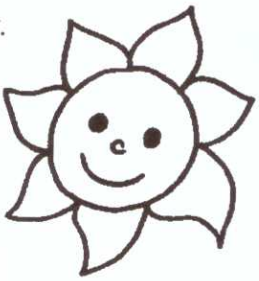

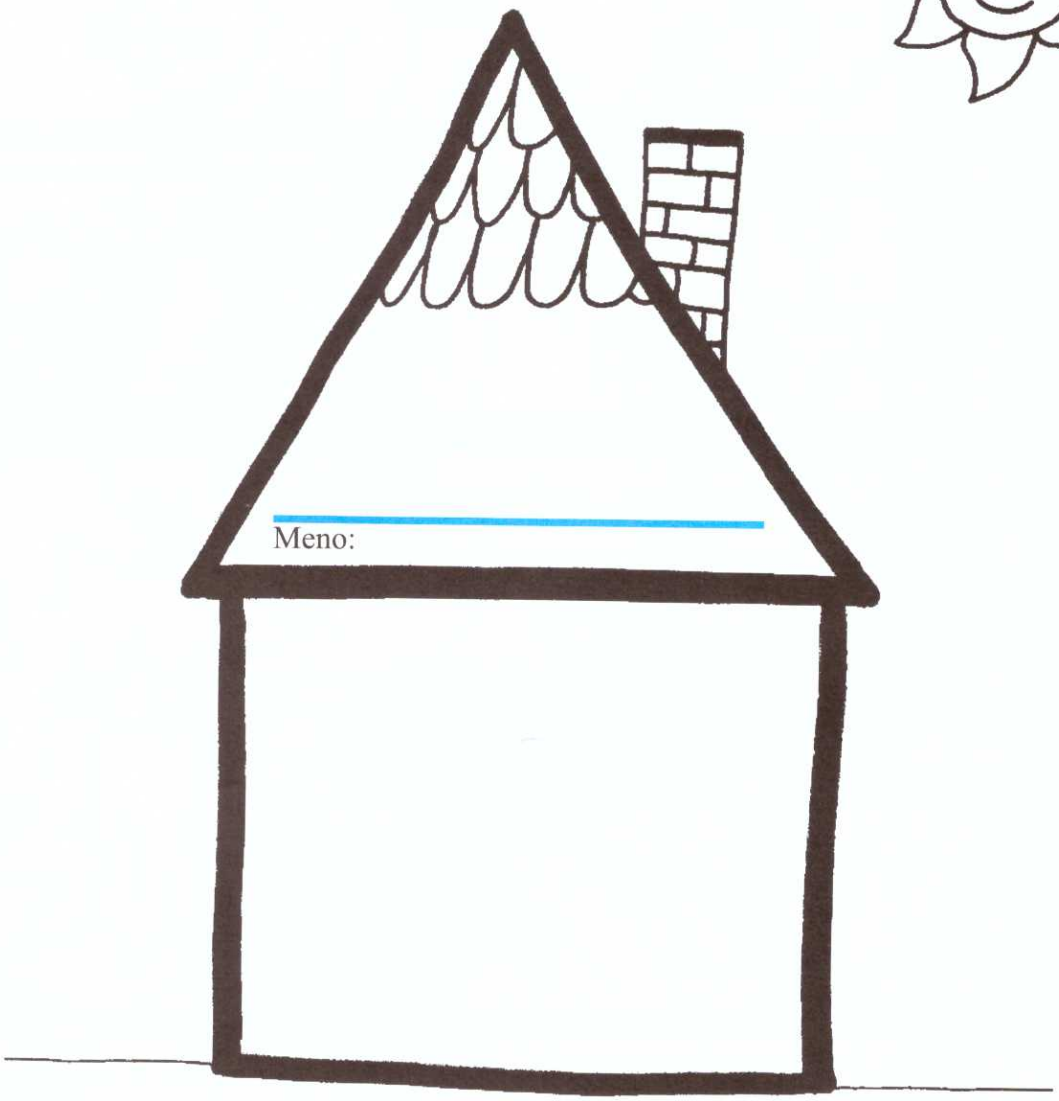

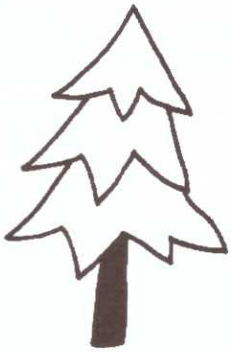

Dieťa určuje objekt na základe popisu polohy.

Pracuj podľa pokynov dospelého.

PRED	DO	NAD	ZA	POD	VEDĽA
1	2	3	4	5	6

ČÍSLA A VZŤAHY

Dieťa sa v obore od 1 do 10 učí počítať.

1

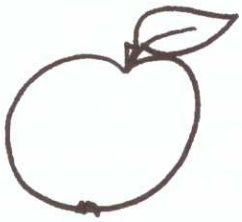

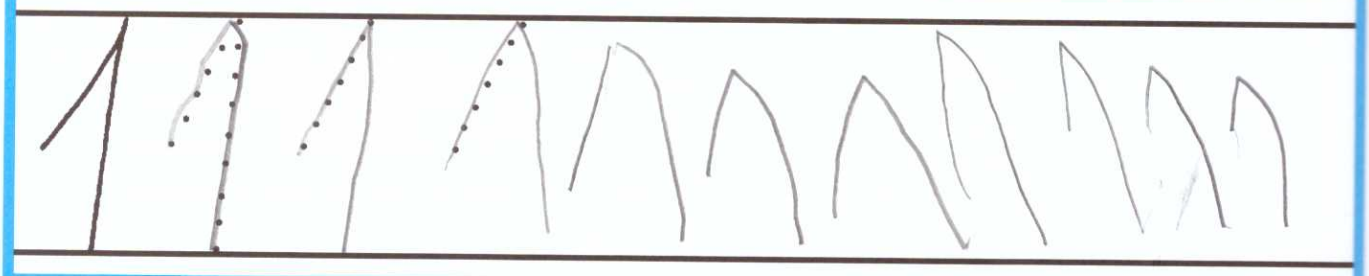

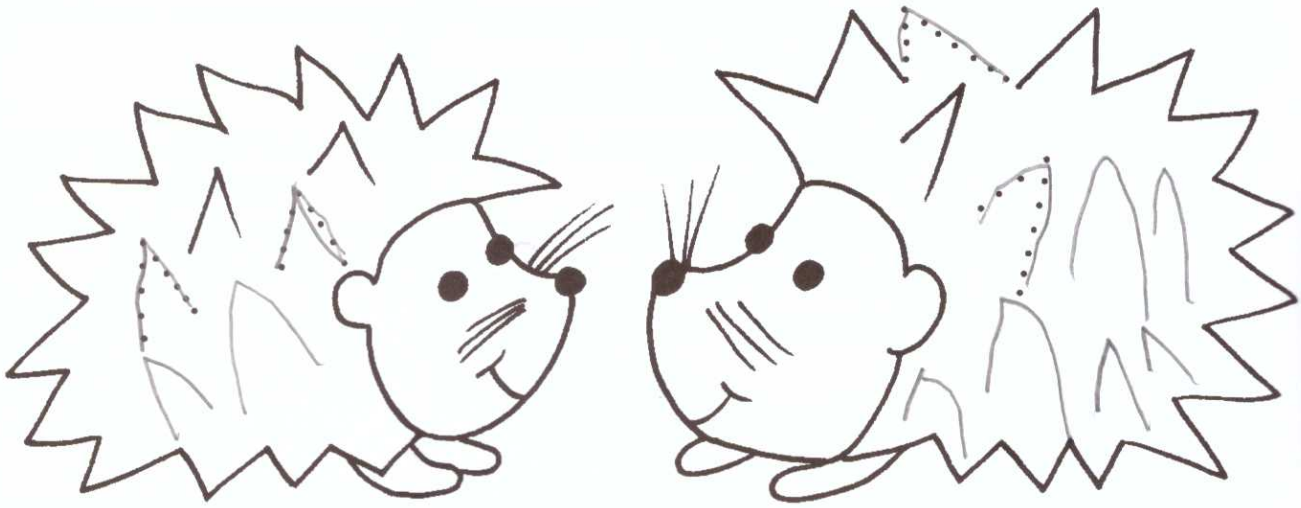

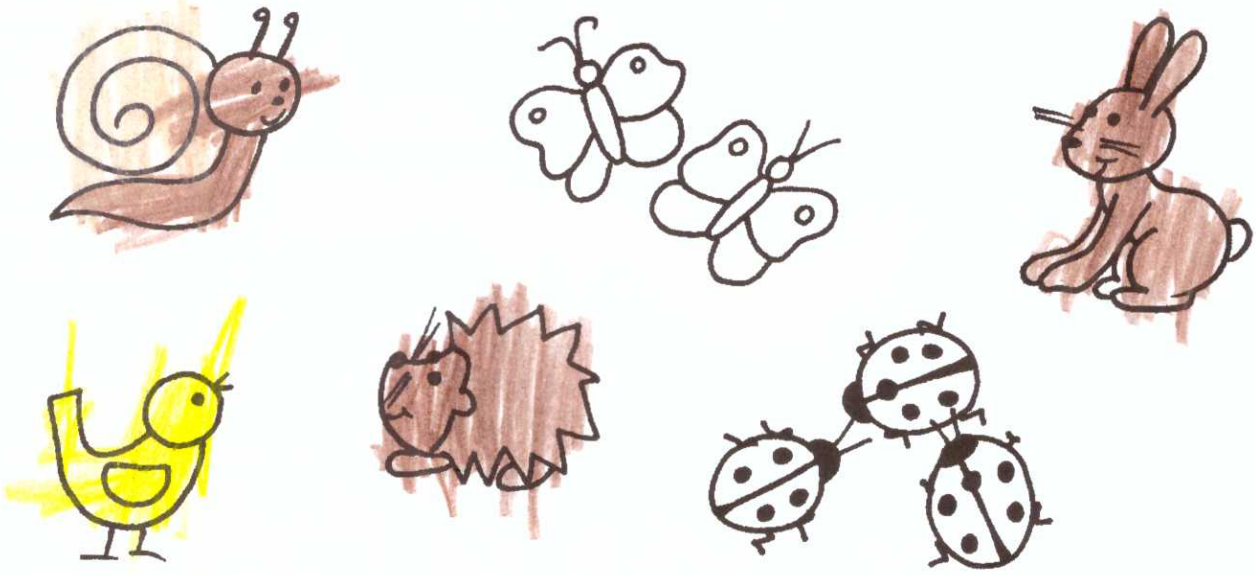

Určuj počet 1. Pokús sa nakresliť číslicu 1. Ježkovi dokresli pichliače v tvare 1. Vyfarbi len tie zvieratká, ktorých počet je 1.

GEOMETRIA A MERANIE

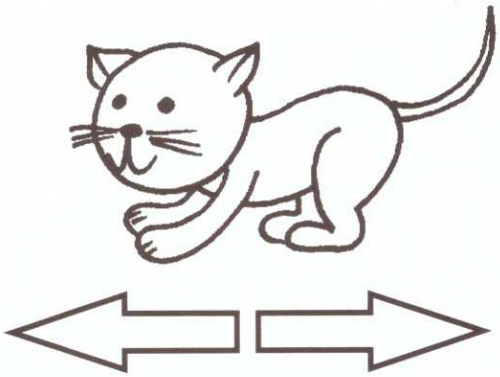

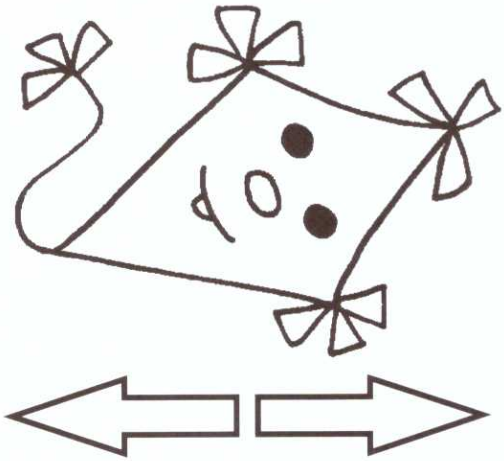

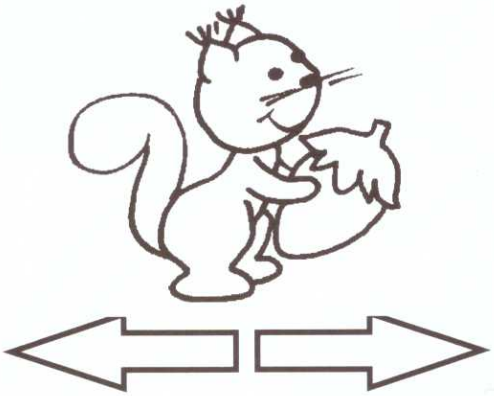

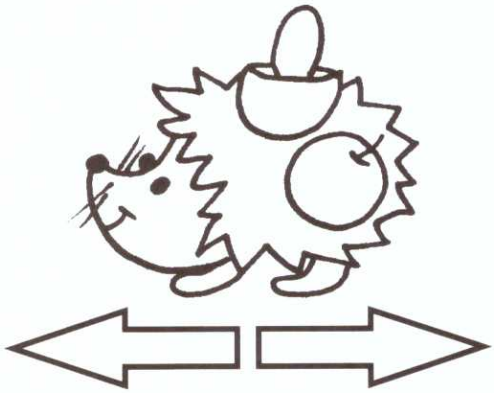

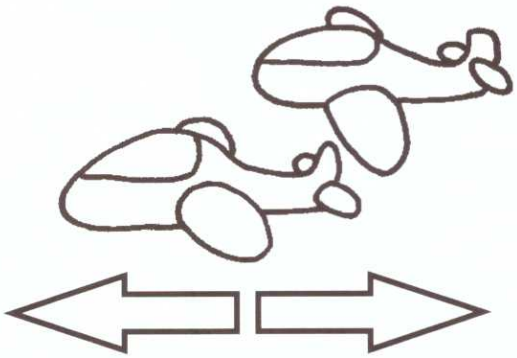

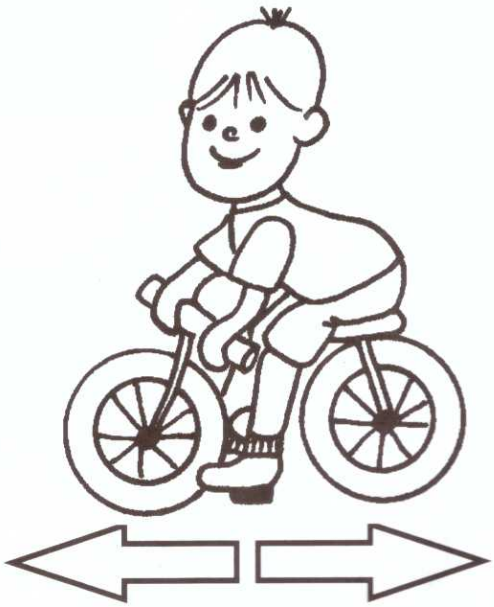

Dieťa určuje objekt na základe popisu polohy pomocou slov VPRAVO, VĽAVO.

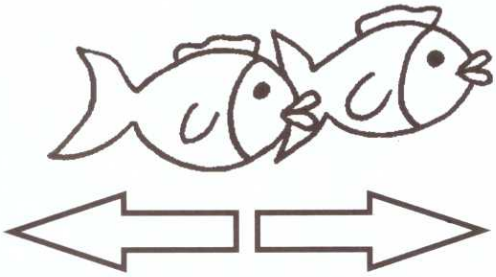

Povedz slovom, ktorým smerom sa predmety, zvieratá a chlapec pohybujú. Farebnou pastelkou vyfarbi šípku, ktorá určuje smer.

LOGIKA

Dieťa vytvára podľa daného vzoru jednoduchú postupnosť objektov.

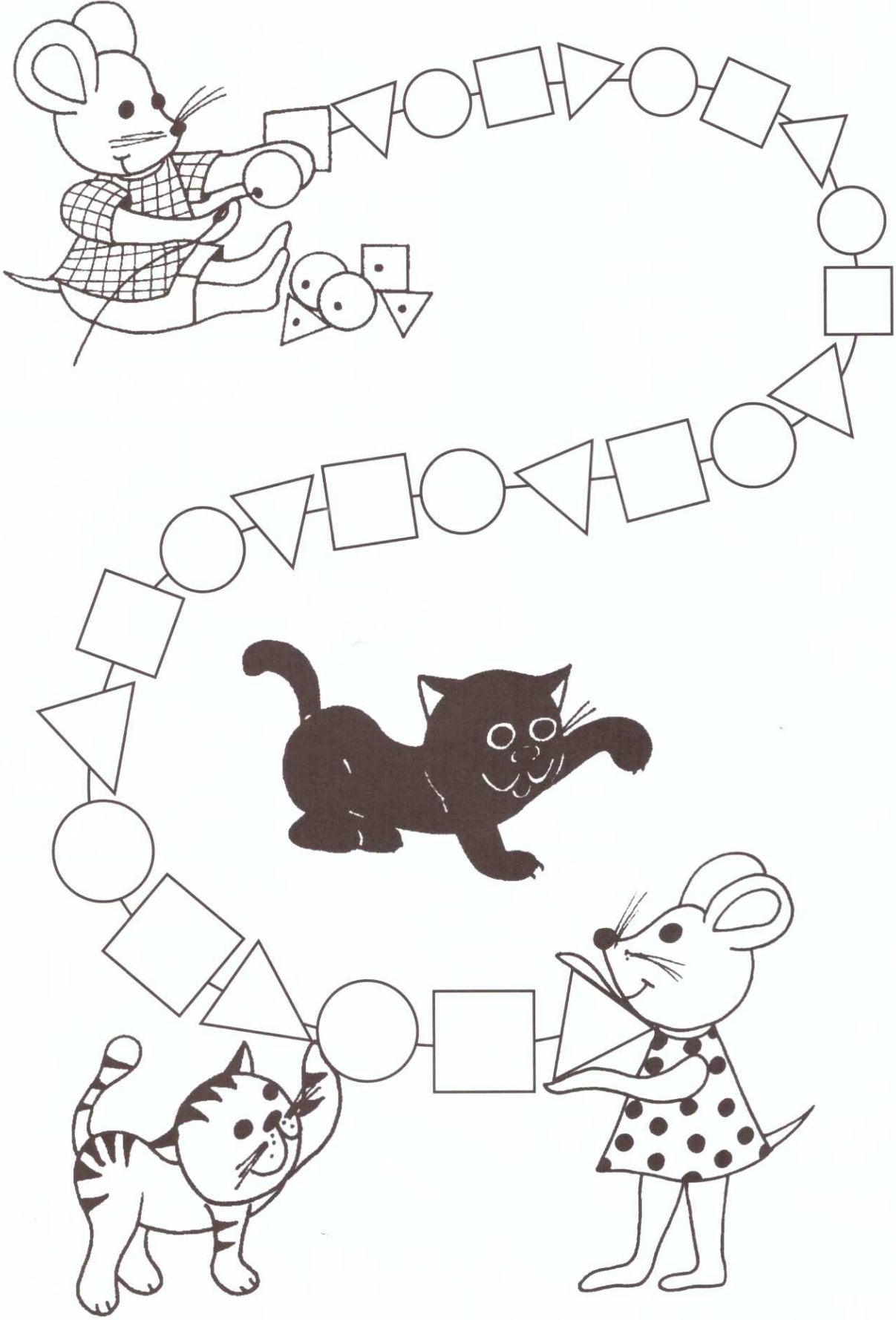

Pomôž myškám ponavliekať korále. Vyfarbi a pomenuj geometrické tvary: □ - zelená, ○ - červená, △ - modrá.

GEOMETRIA A MERANIE

Dieťa rozumie pojmom VZDIALENOSŤ.

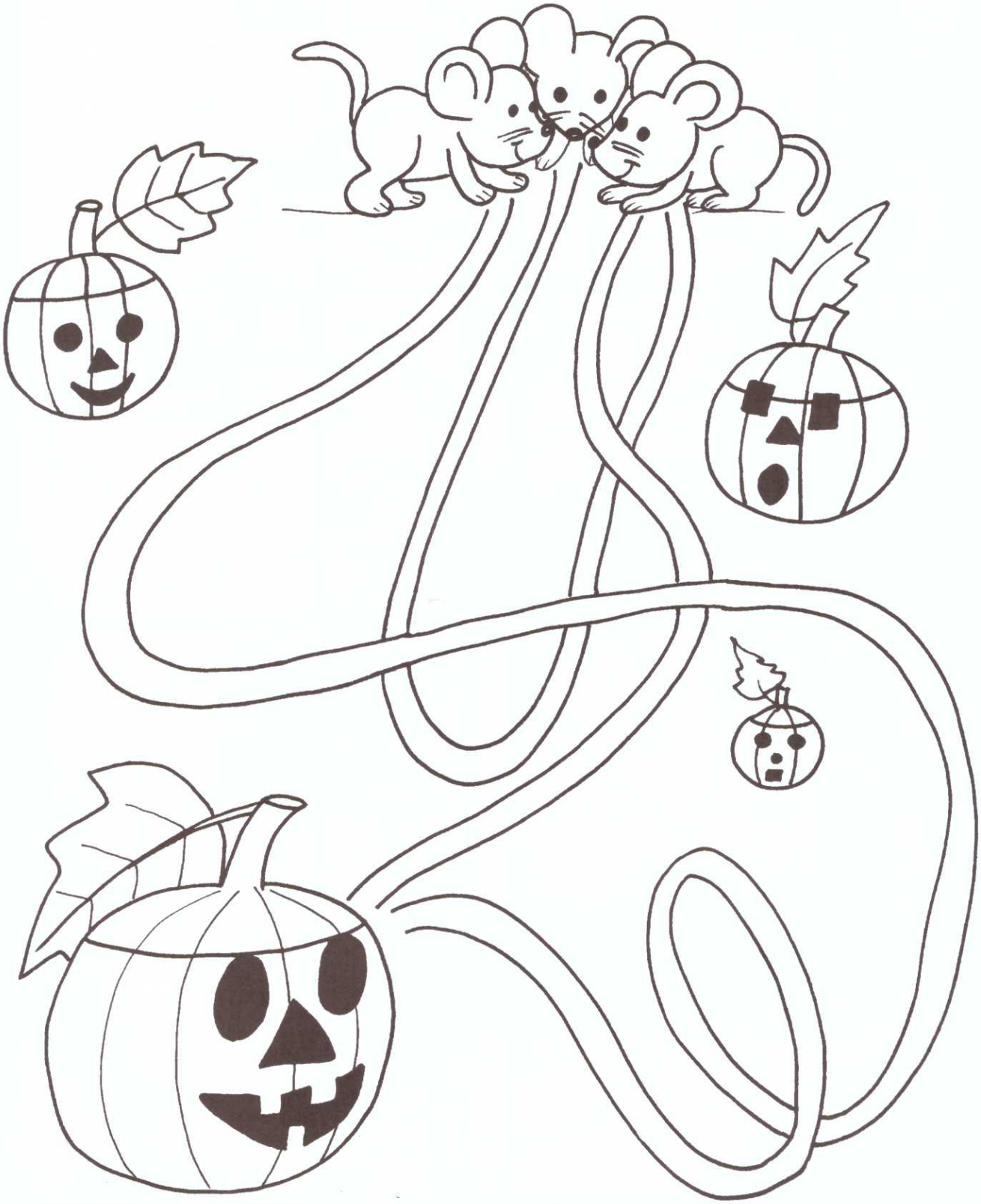

Pozorne si prezri obrázok. Urči, ktorá cesta k tekvici je KRÁTKA a ktorá DLHÁ. Krátku cestu vyfarbi červenou a dlhú cestu modrou farbou.

ČÍSELNÉ PREDSTAVY

Dieťa v obore do 10 vytvára skupinu predpísaných objektov s určeným počtom.

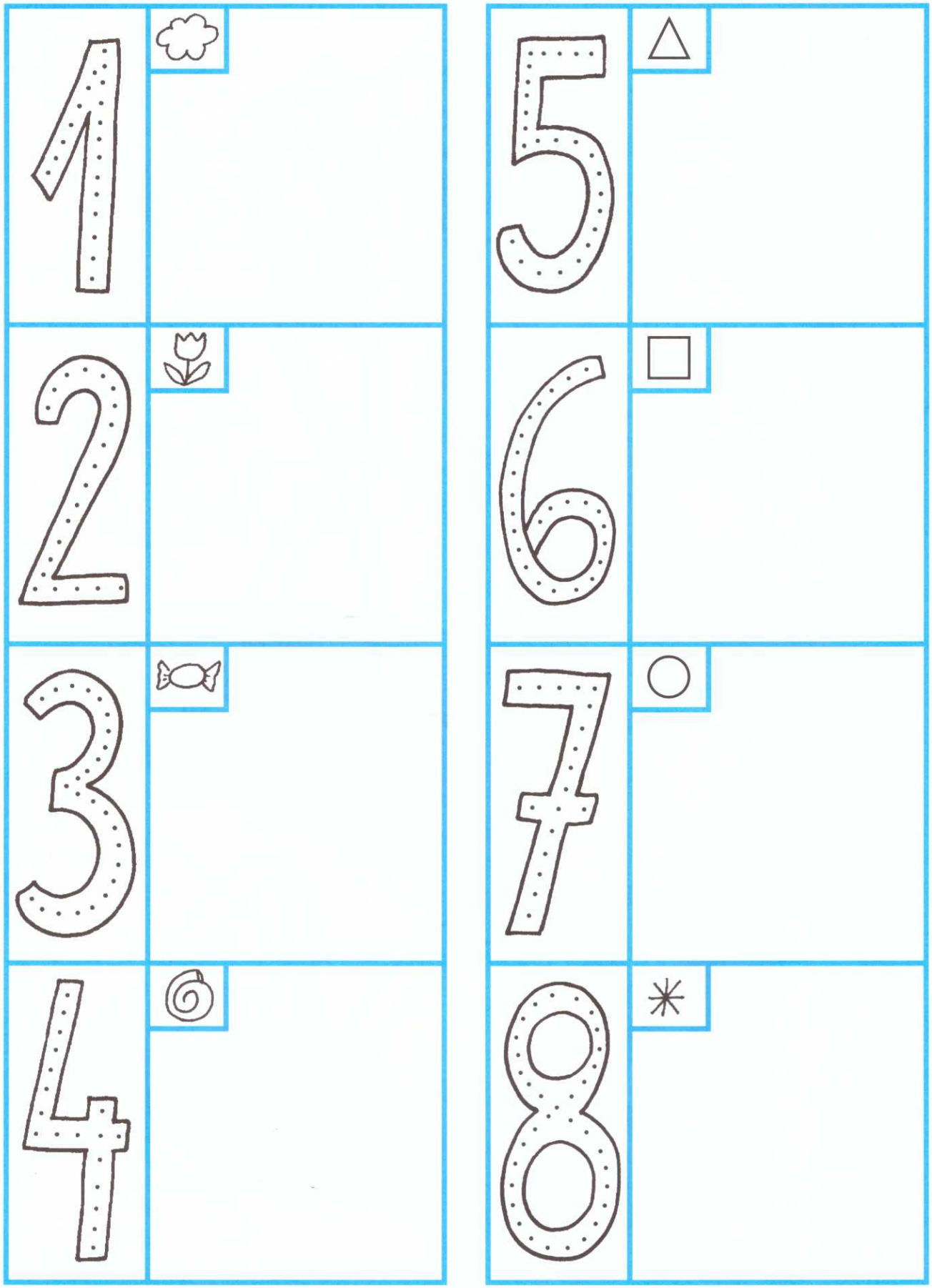

Do rámčekov nakresli predpísané predmety v takom množstve, aké číslo je zobrazené. Vyskúšaj si napísať číslice od 1 do 8.

LOGIKA

Dieťa triedi skupinu na základe určenej vlastnosti - FARBA.

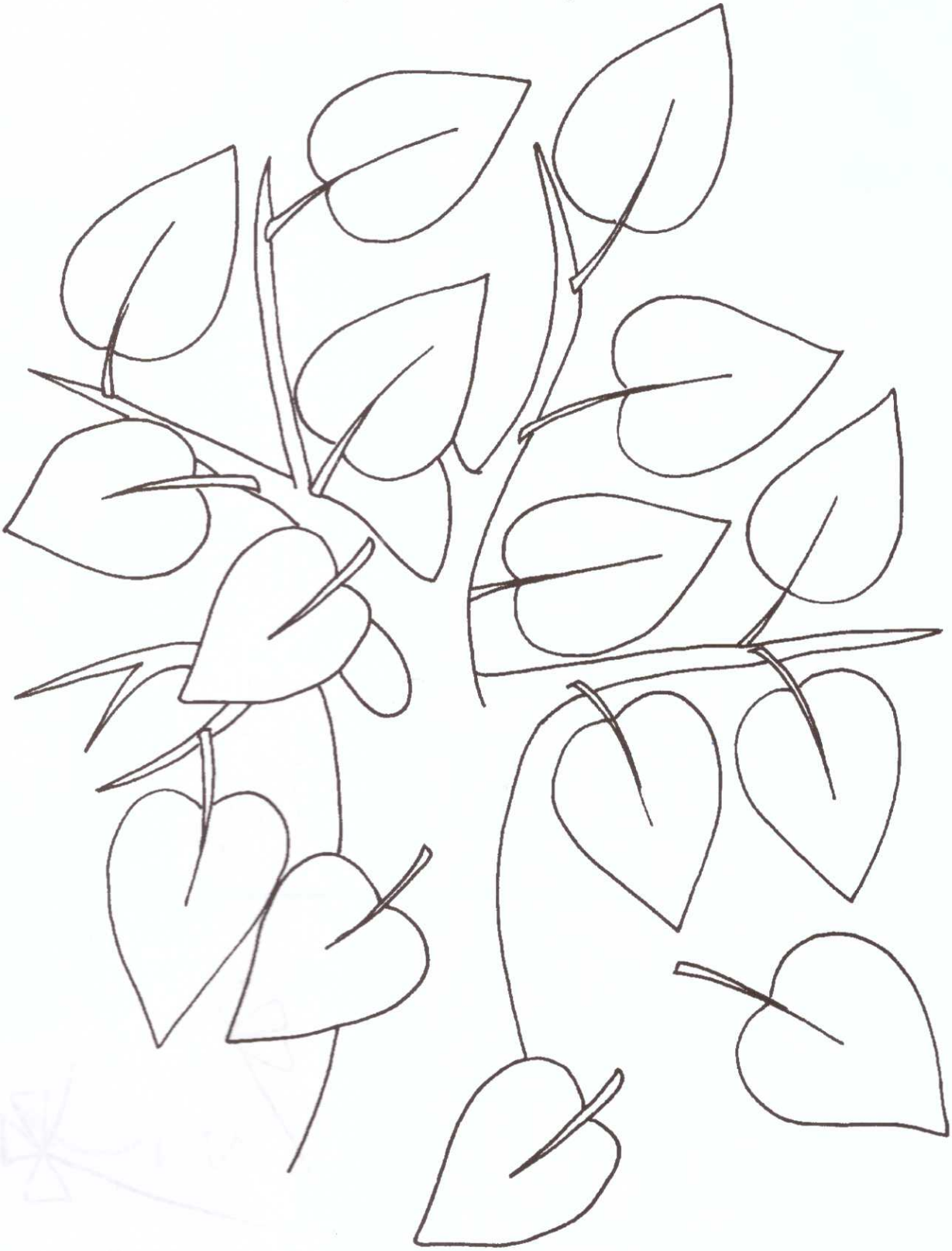

Vyfarbi listy. Pracuj podľa pokynov nakreslených v tabuľke.

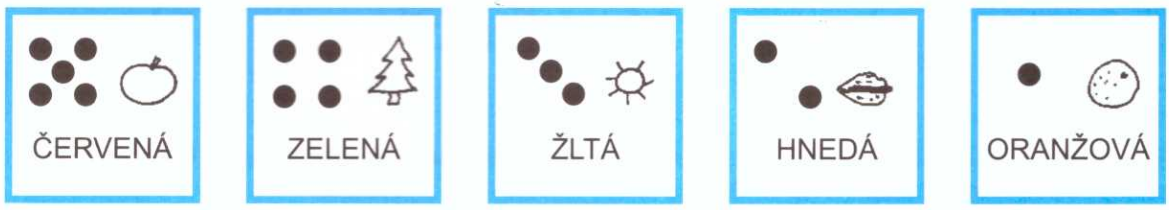

ČÍSLA A VZŤAHY

Dieťa sa oboznamuje s číslami od 1 do 10.

2

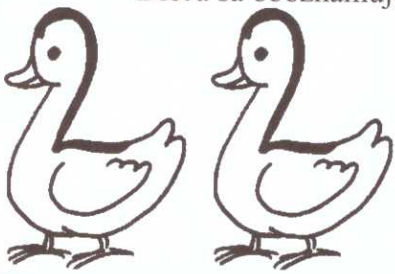

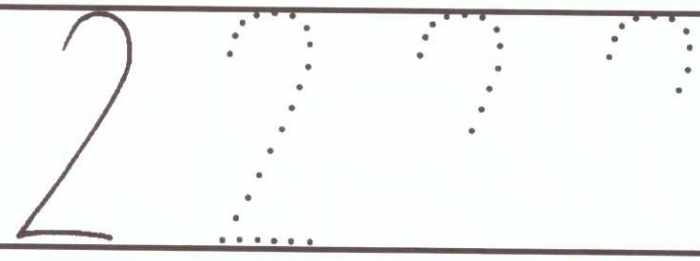

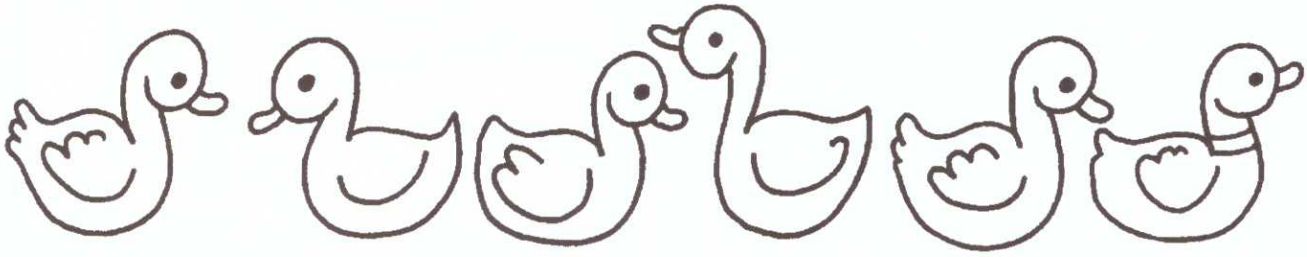

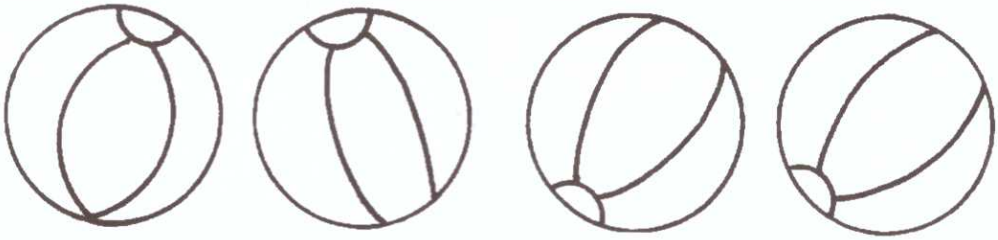

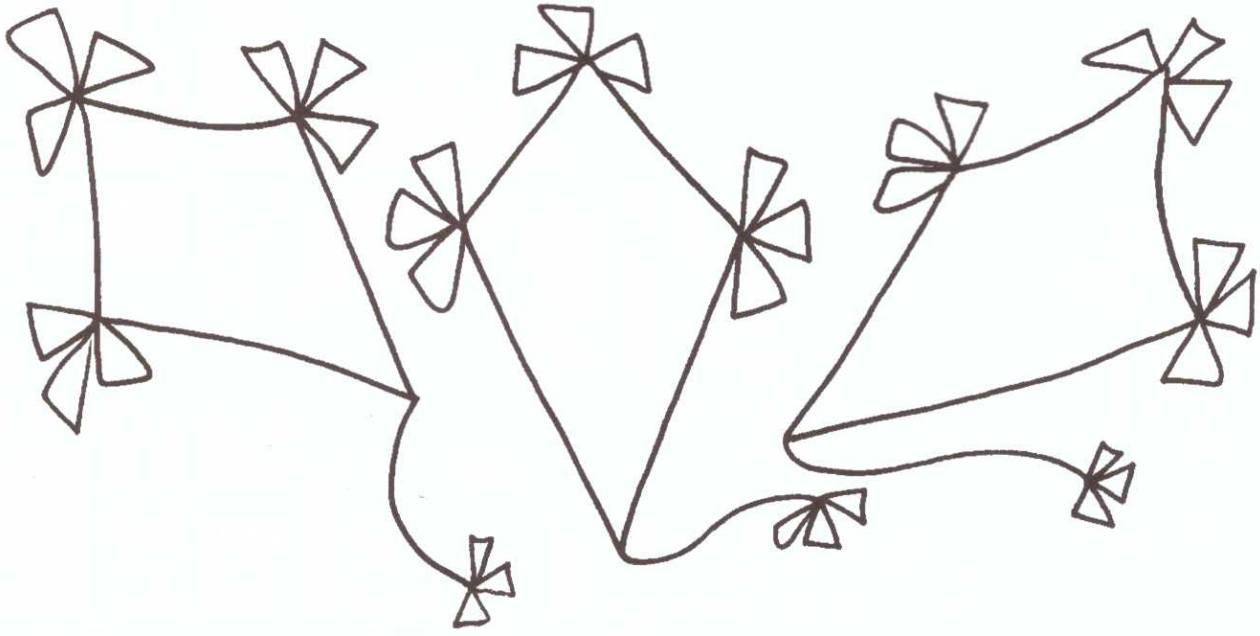

Koľko husí stojí pri číslici 2? Písaním napodobni číslicu 2. Vyfarbi 2 rovnaké húsky a 2 lopty. Šarkanom dokresli po 2 oči, 1 nos a 1 ústa.

ČÍSLA A VZŤAHY

Dieťa rozumie a menuje čísla od 1 do 5 a pracuje podľa pokynov.

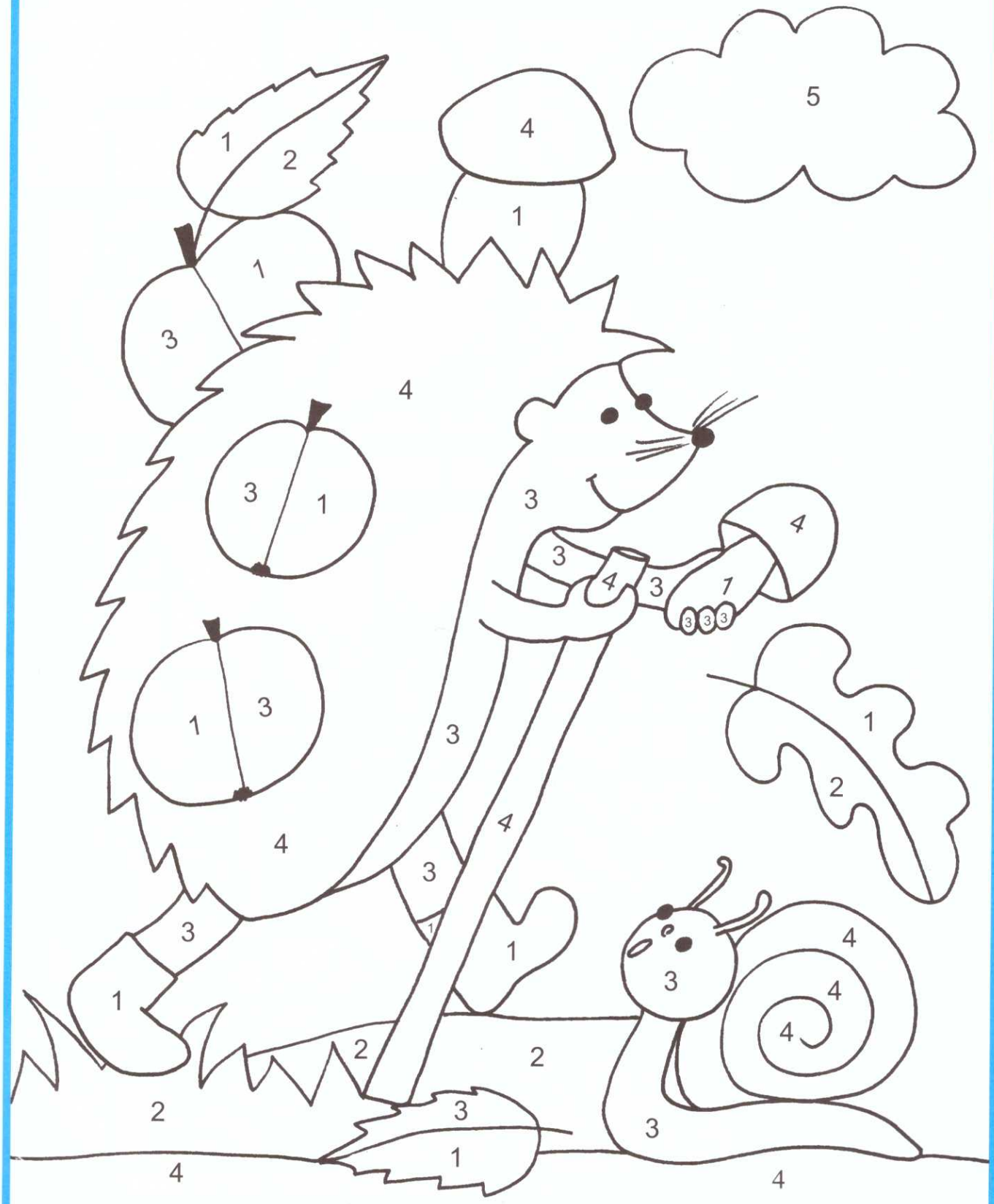

ČERVENÁ	ZELENÁ	ŽLTÁ	HNEDÁ	MODRÁ
1	2	3	4	5

Čísla vyfarbi podľa pokynov dospelého. Podľa čísel vyfarbi celý obrázok.

GEOMETRIA A MERANIE

Dieťa rozumie pojmom ROVNAKÝ, INÝ.

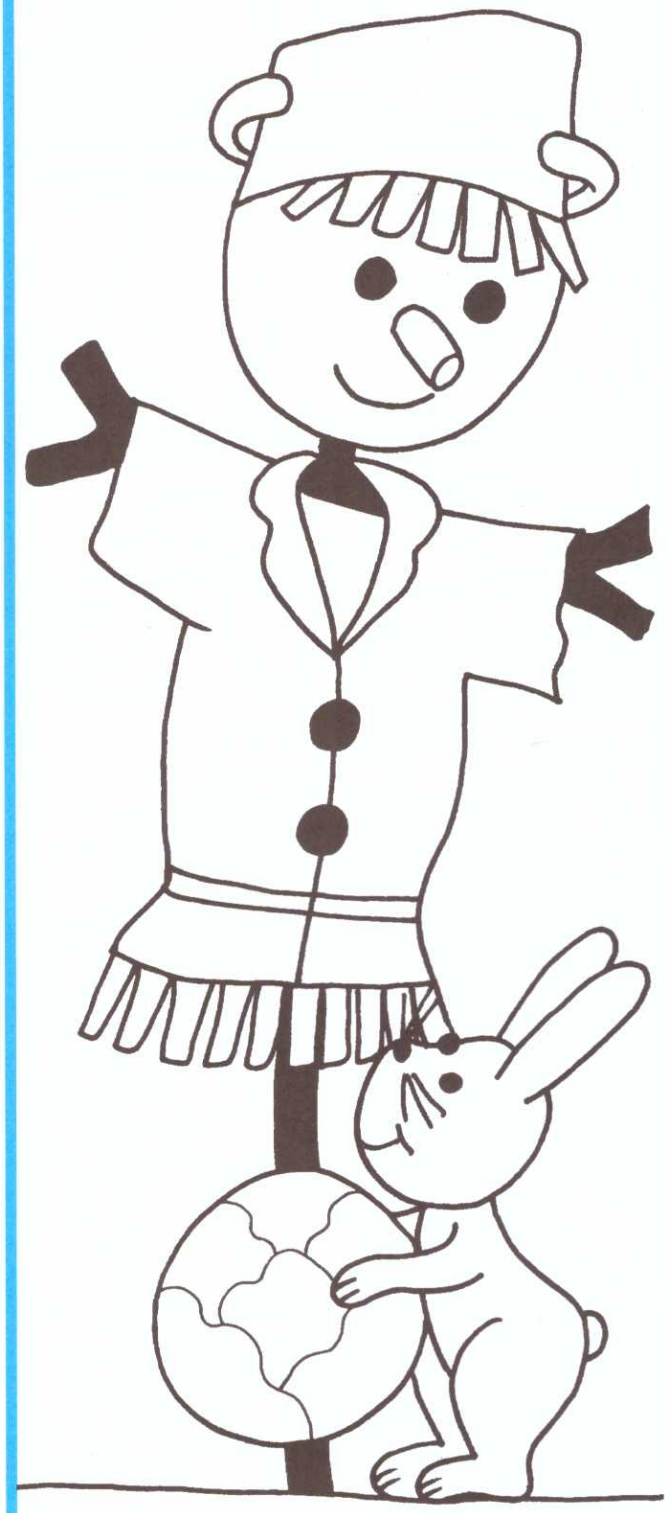

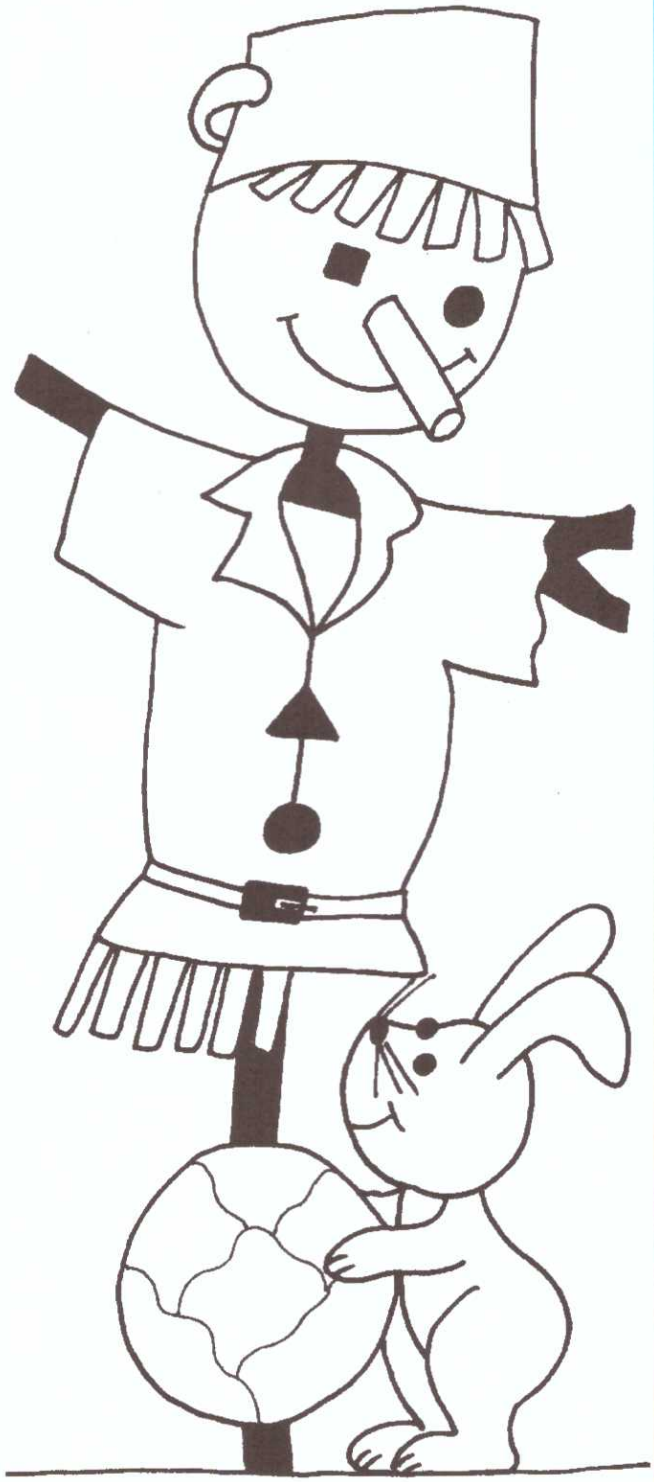

Pozorne si poprezeraj obrázky a porovnaj ich. Našiel si rozdiely? Na pravom obrázku vyznač 10 rozdielov. Obrázok na ľavej strane si vyfarbi.

GEOMETRIA A MERANIE

Dieťa usporiadava podľa veľkosti určeného rozmeru 3 objekty.

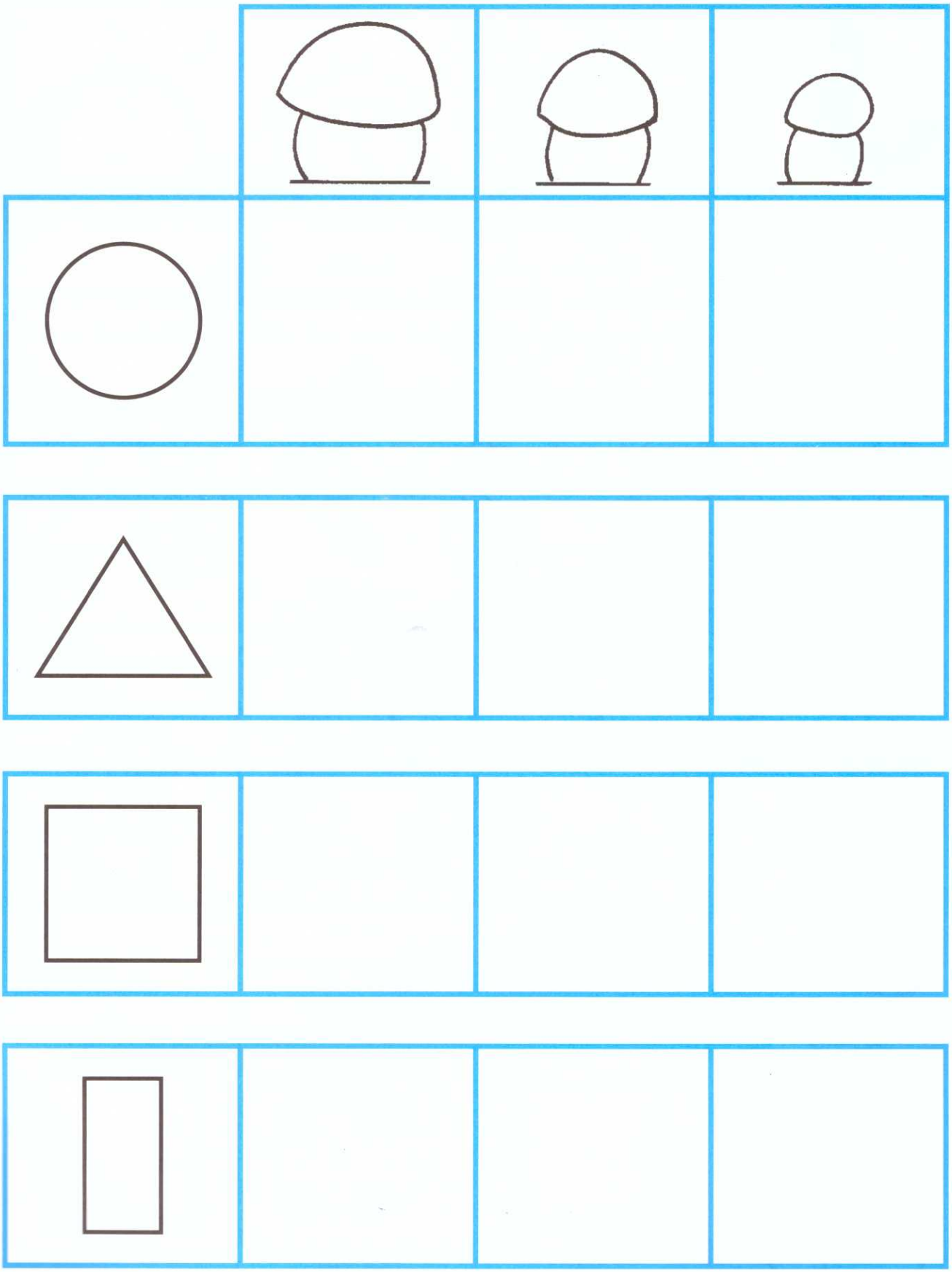

Nakresli geometrické tvary podľa veľkosti - VEĽKÝ, MENŠÍ, NAJMENŠÍ. Dospelý zadáva otázky ako napr.: Koľko strán má štvorec? Podľa čoho poznáš kruh? a pod.

ČÍSLA A VZŤAHY

Dieťa sa oboznamuje s číslami od 1 do 10.

3

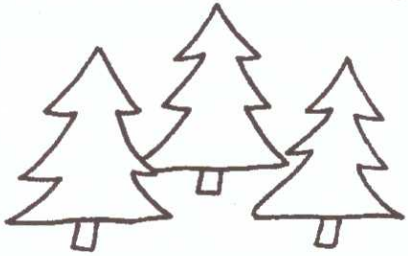

3

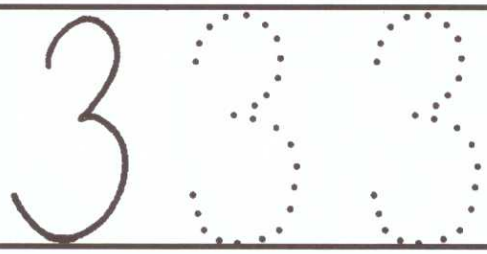

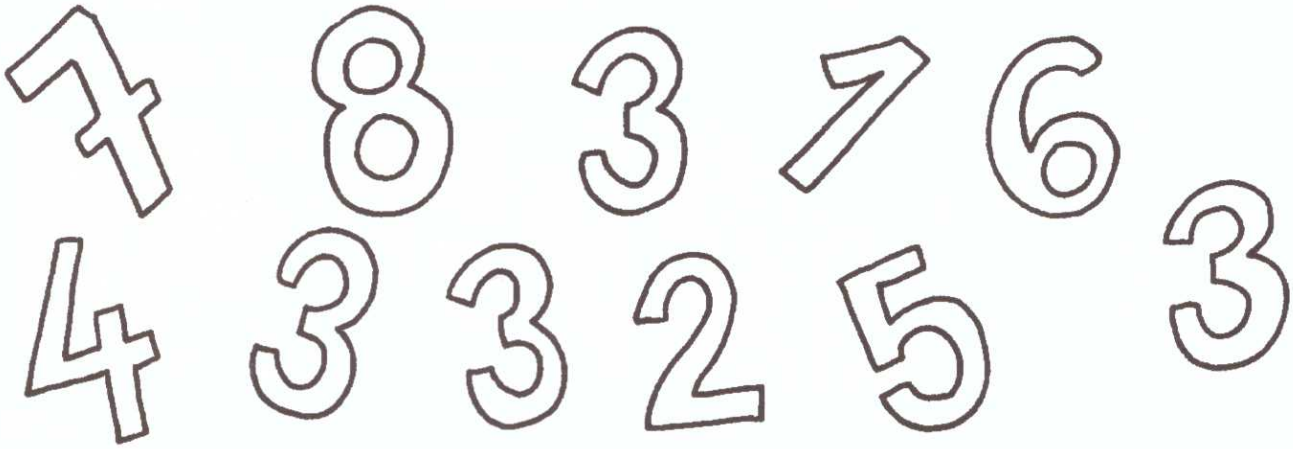

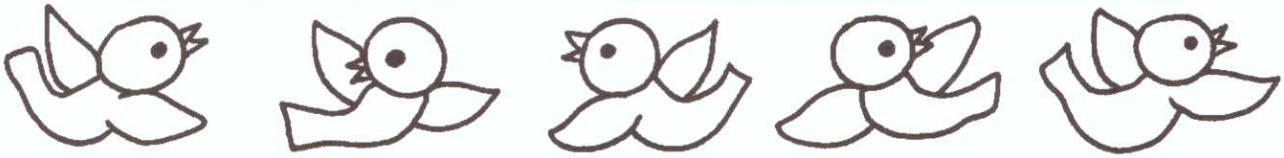

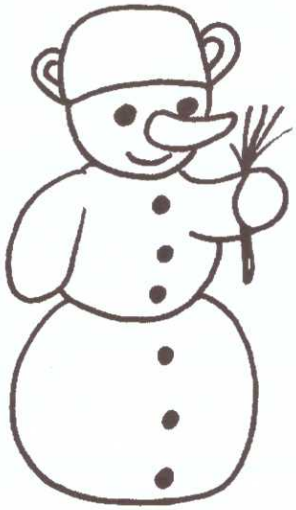

Spočíta a povedz, koľko je stromčekov. Pokús sa nakresliť číslicu 3. Hľadaj 3 medzi ostatnými číslami a vyfarbi ju. Vyfarbi 3 vtáčiky. Nakresli 3 snehuliakov.

LOGIKA

Dieťa rozhoduje, či daný objekt MÁ / NEMÁ danú vlastnosť.

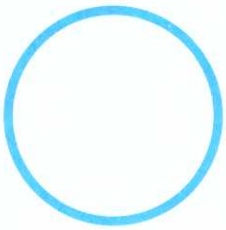	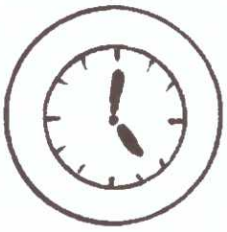 HODINY	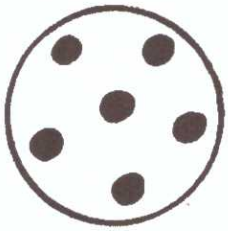 LOPTA	
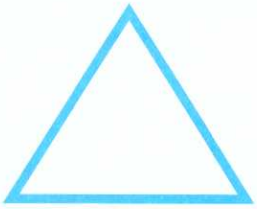	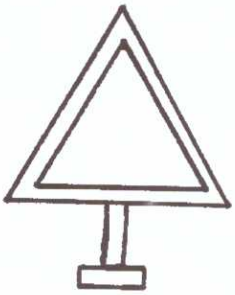 DOPRAVNÁ ZNAČKA	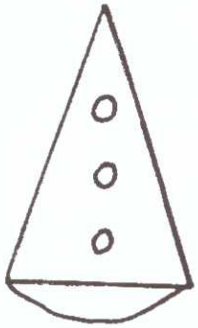 ČIAPKA	
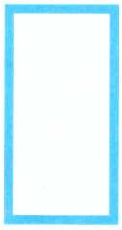	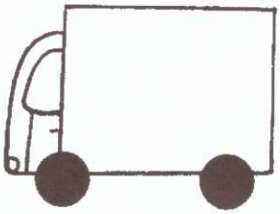 AUTO	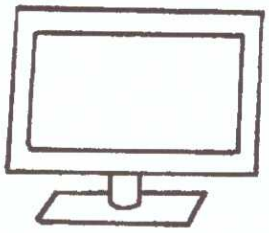 TELEVÍZIA	
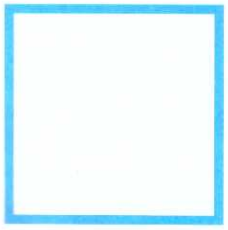	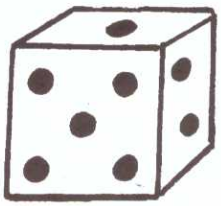 KOCKA	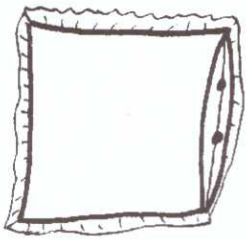 VANKÚŠ	

Rozhodni, či predmety v riadku sa podobajú na geometrický tvar. Dokresli do každého riadku ďalší predmet podobného tvaru.

ČÍSELNÉ PREDSTAVY

Dieťa v obore do 10 určuje počítaním po jednom počet objektov v skupine.

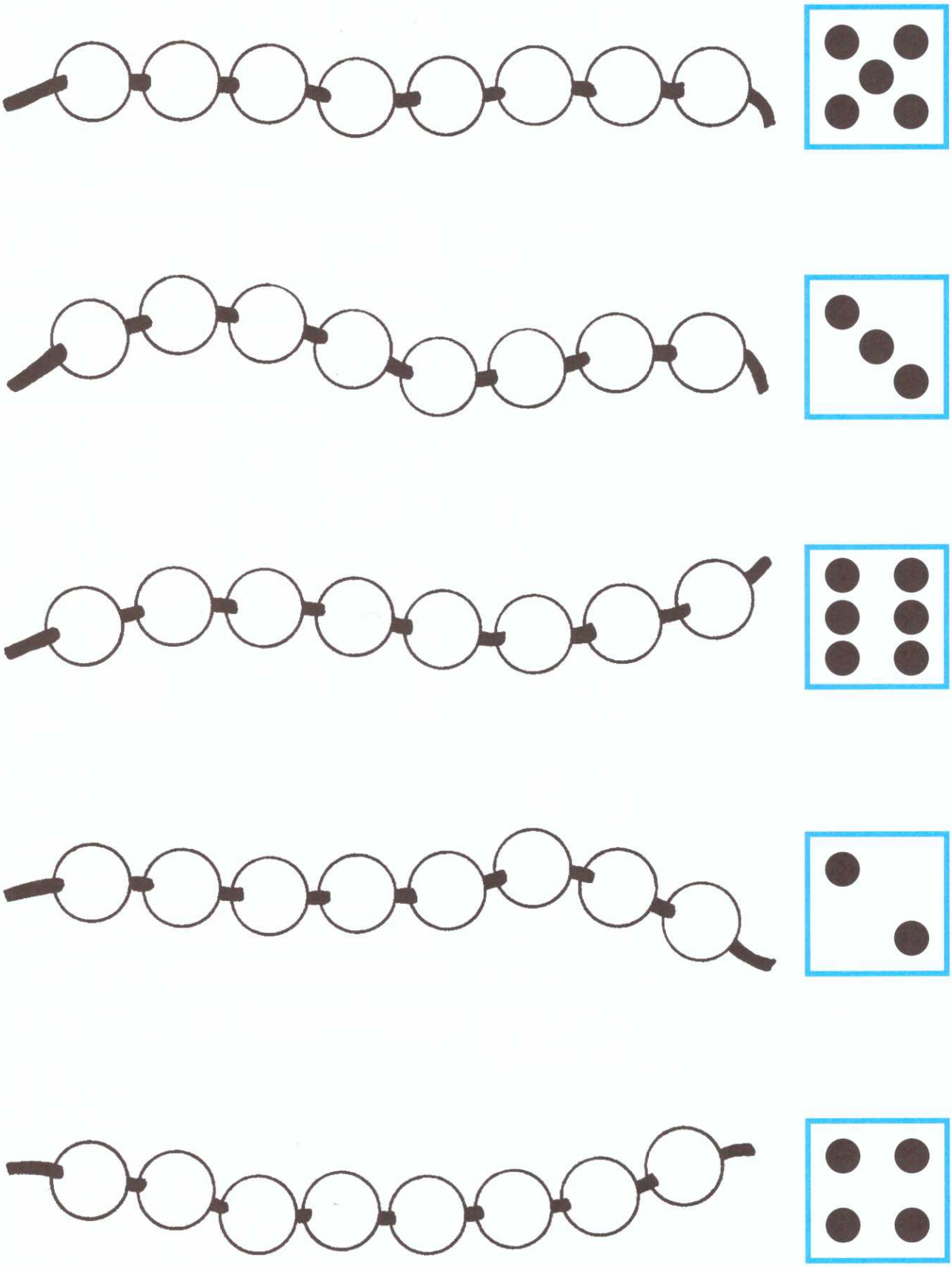

 Spočítaj bodky na kocke a toľko korálikov vyfarbi .

ČÍSLA A VZŤAHY

4

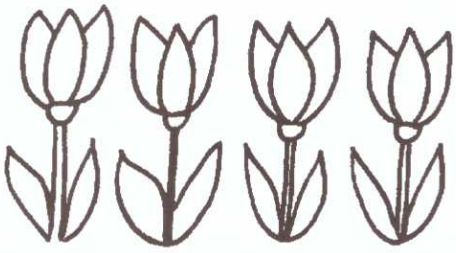

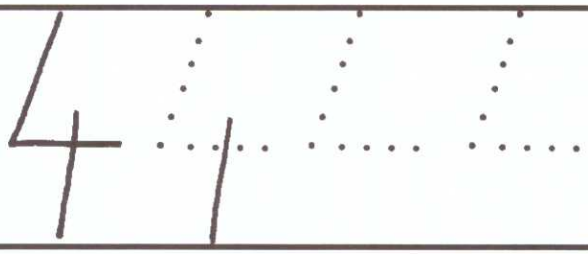

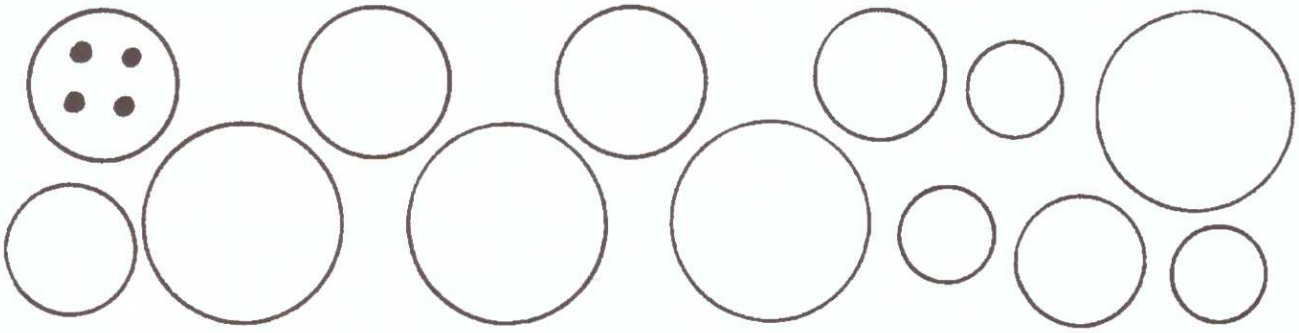

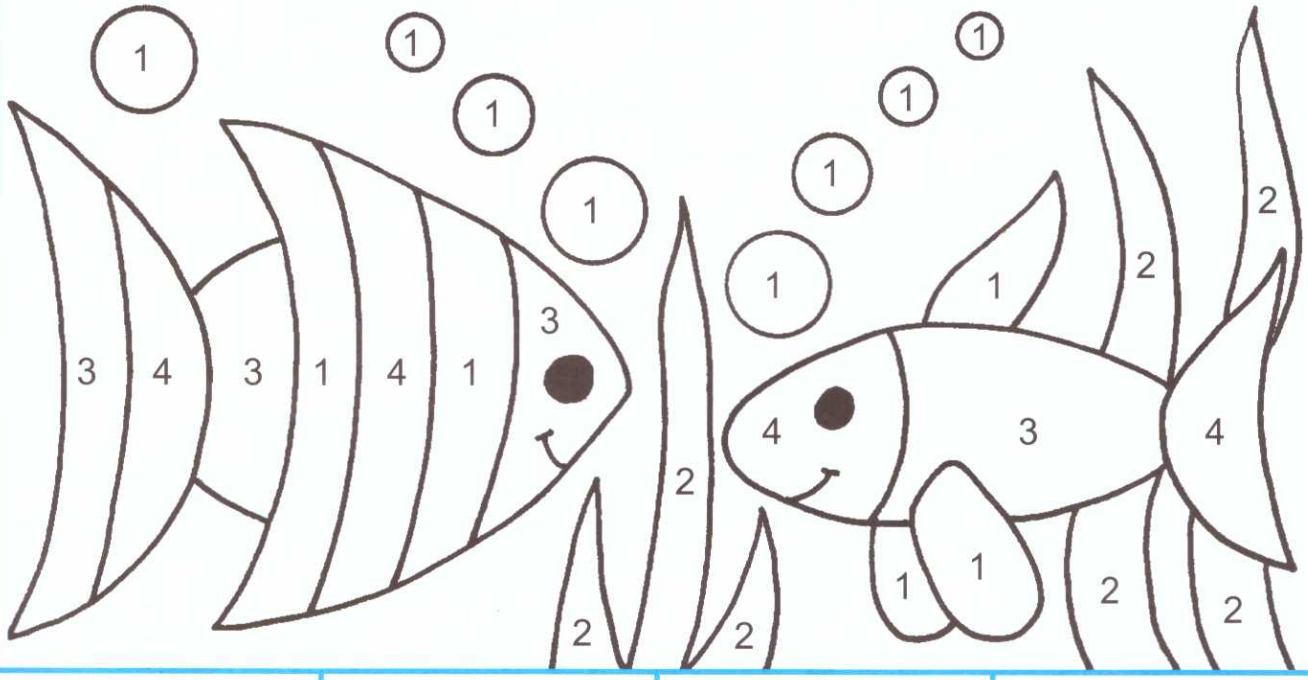

Dieťa v obore do 10 určuje počítaním po jednej počet predmetov v skupine.

MODRÁ	ZELENÁ	ŽLTÁ	ČERVENÁ
1	2	3	4

Spočítaj tulipány. Koľko si ich napočítal? Pokús sa nakresliť číslicu 4. Gombíkom dokresli po 4 dierky. Vyfarbi rybičky podľa pokynov.

GEOMETRIA A MERANIE

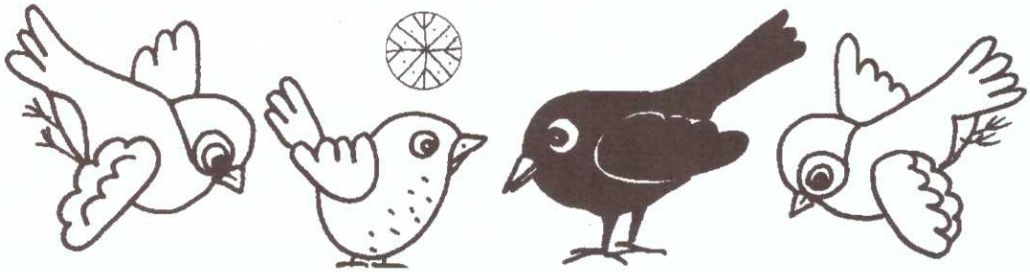

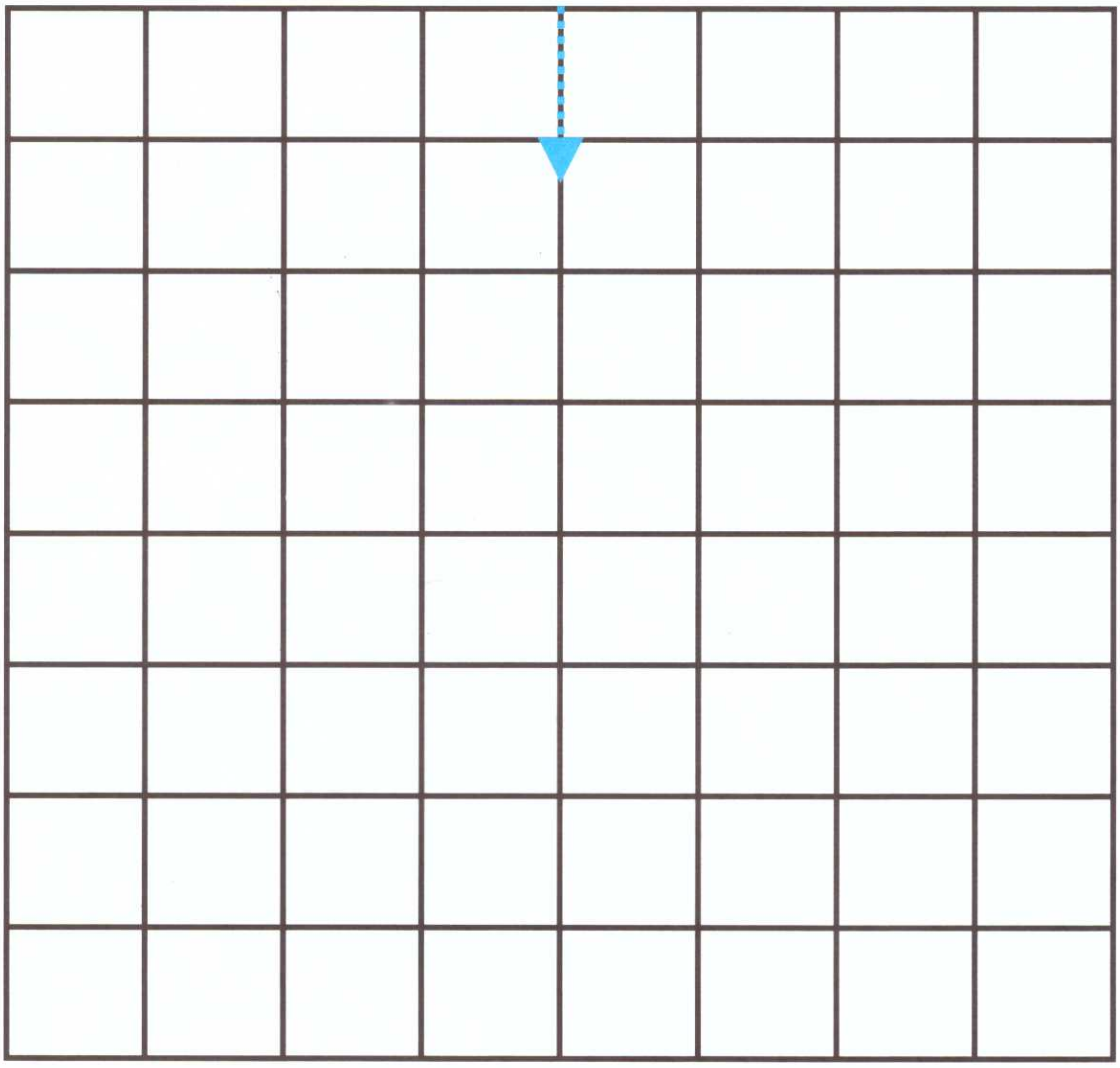

Dieťa sa na základe daných pokynov orientuje v štvorcovej sieti pomocou šípok.

1 x ↓
2 x ←
3 x ↓
3 x →
2 x ↑

2 x →
3 x ↓
2 x ←
3 x ↓

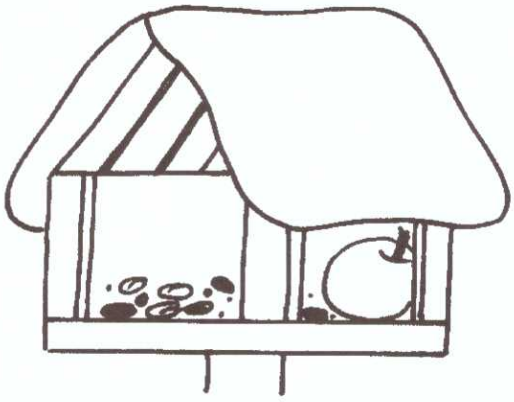

 Nájdi vtáčikom cestu ku krmelcu. Choď po šípkach, ktoré ťa dovedú ku krmelcu.

LOGIKA

Dieťa vytvára podľa jednoduchého pravidla daný obrázok.

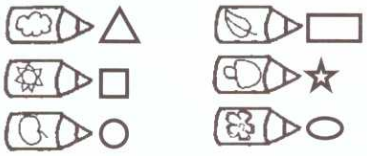

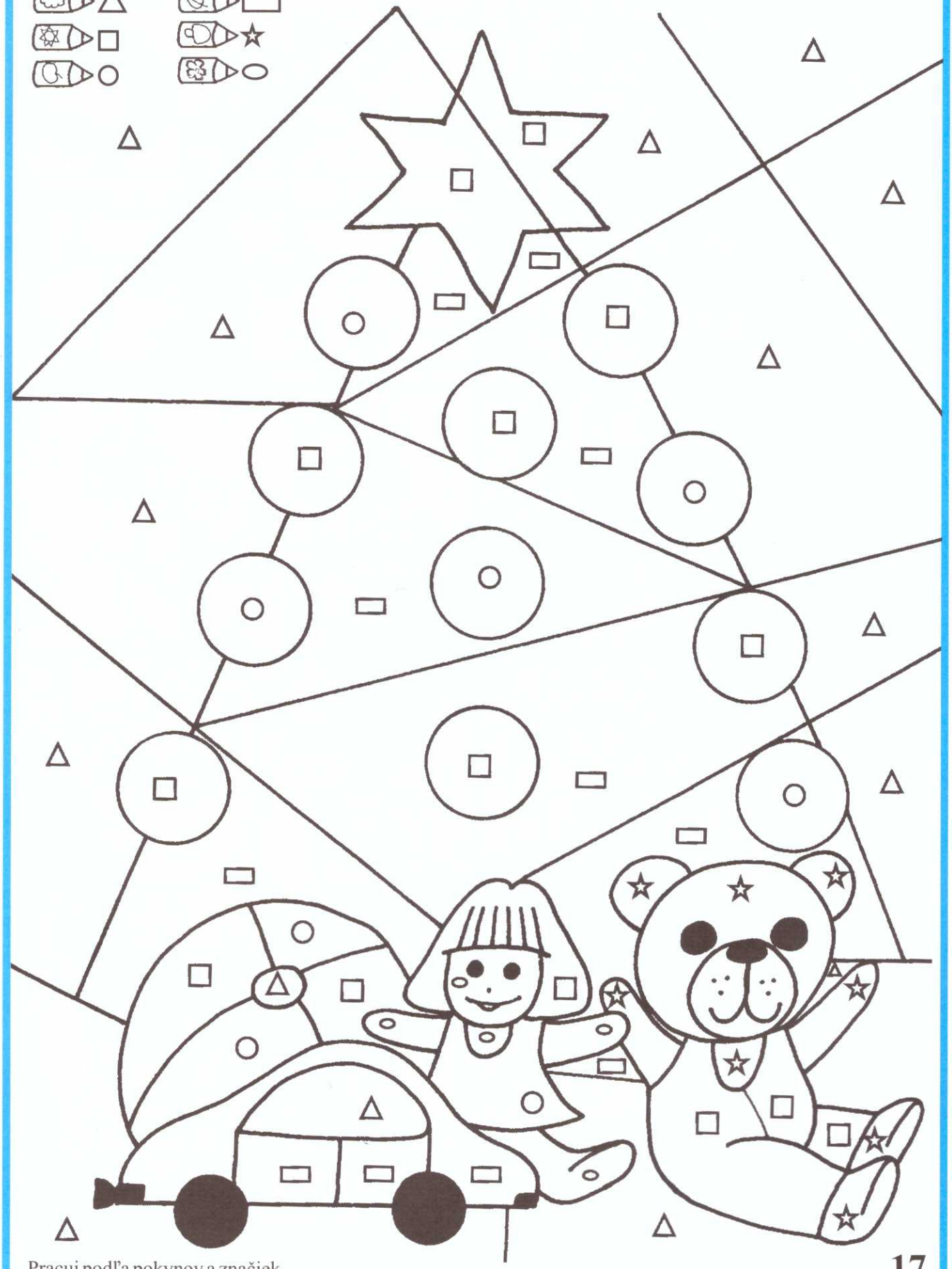

Pracuj podľa pokynov a značiek.

GEOMETRIA A MERANIE

Dieťa rozumie pojmom ROVNAKÝ, INÝ.

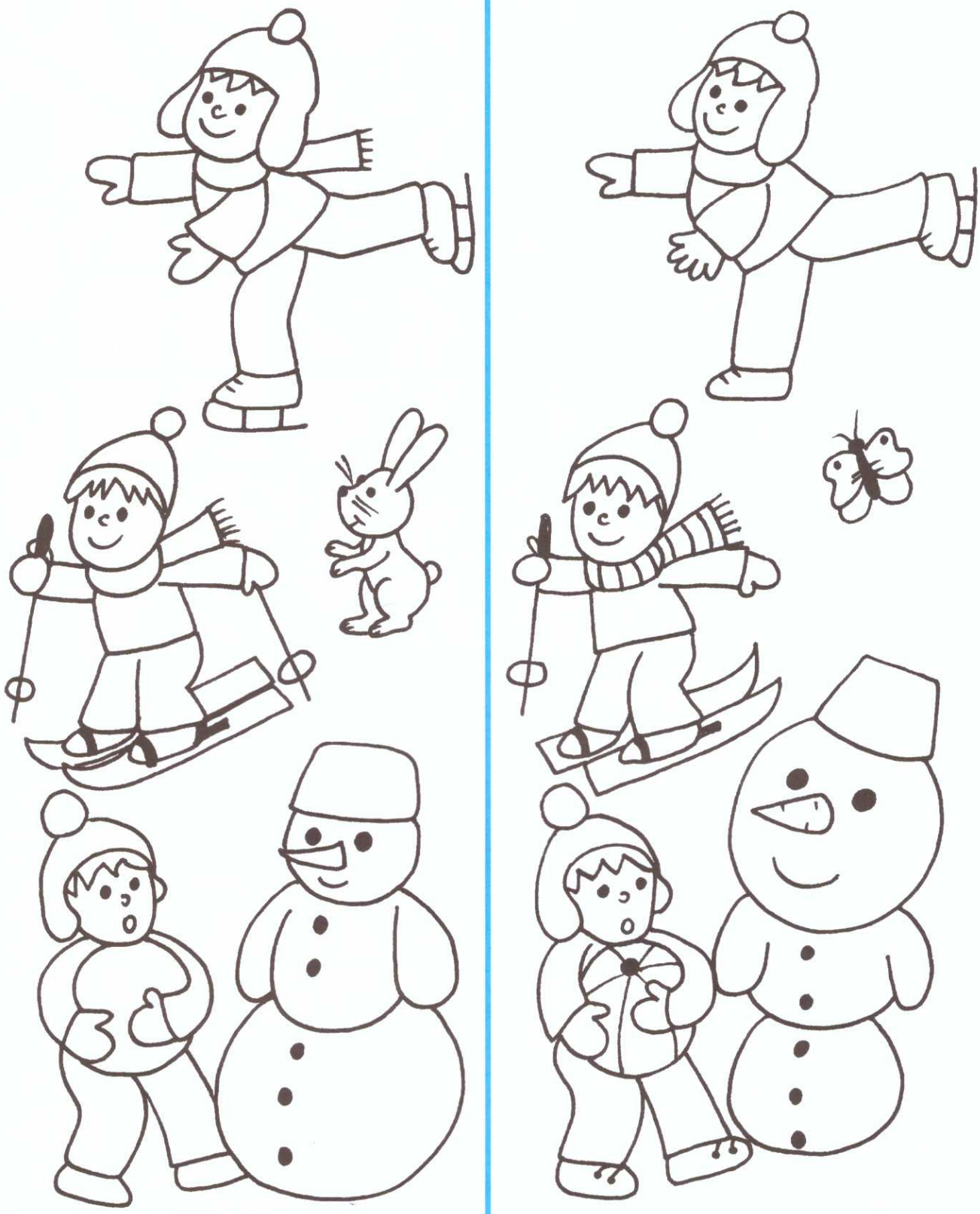

Pozorne si poprezeraj obrázky a porovnaj ich. Našiel si rozdiely? Na pravom obrázku vyznač 10 rozdielov. Obrázok na ľavej strane si vyfarbi.

ČÍSLA A VZŤAHY

5

Dieťa v obore do 10 určuje počítaním po jednej počet predmetov v skupine.

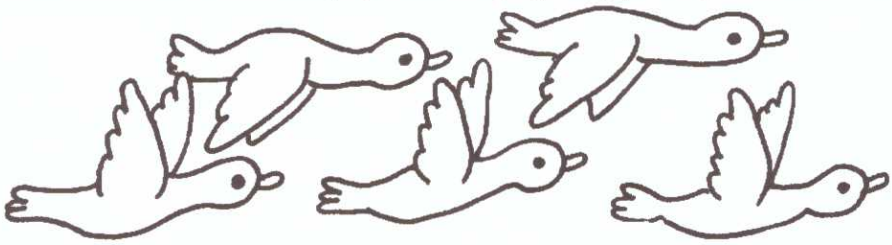

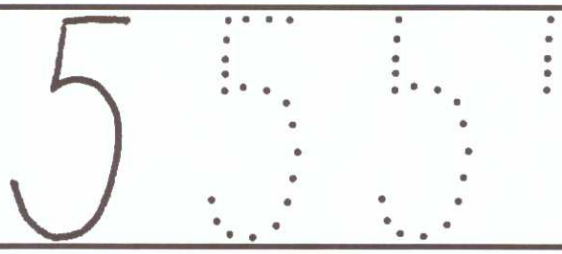

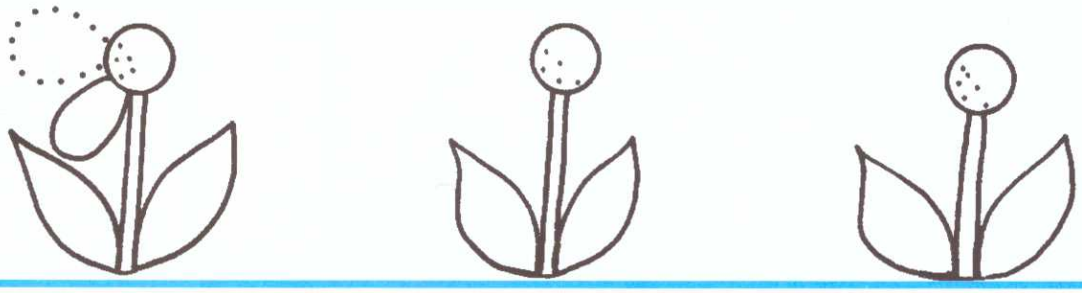

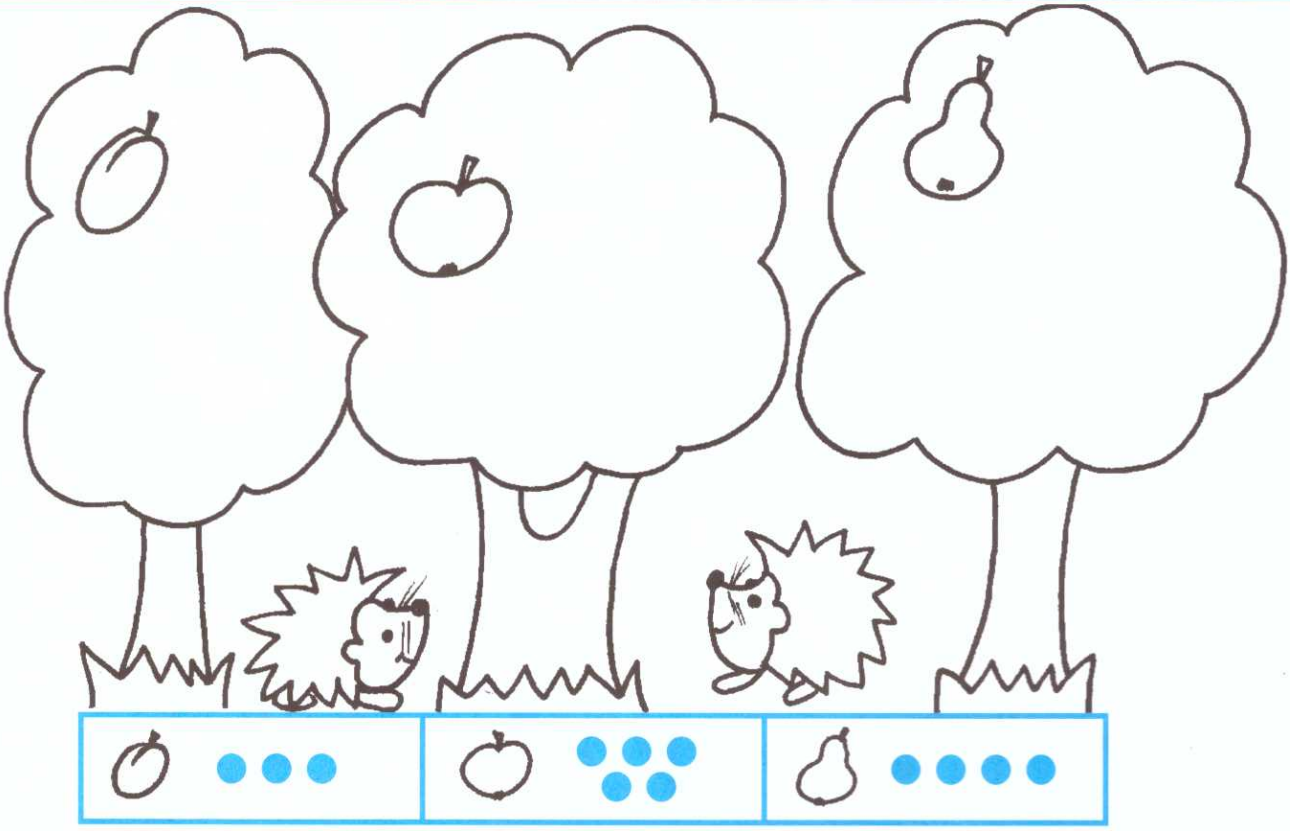

Spočítaj húsky. Pokús sa nakresliť číslicu 5. Dokresli kvetom po 5 lupienkov. Dokresli na stromy ovocie podľa pokynov.

ČÍSLA A VZŤAHY

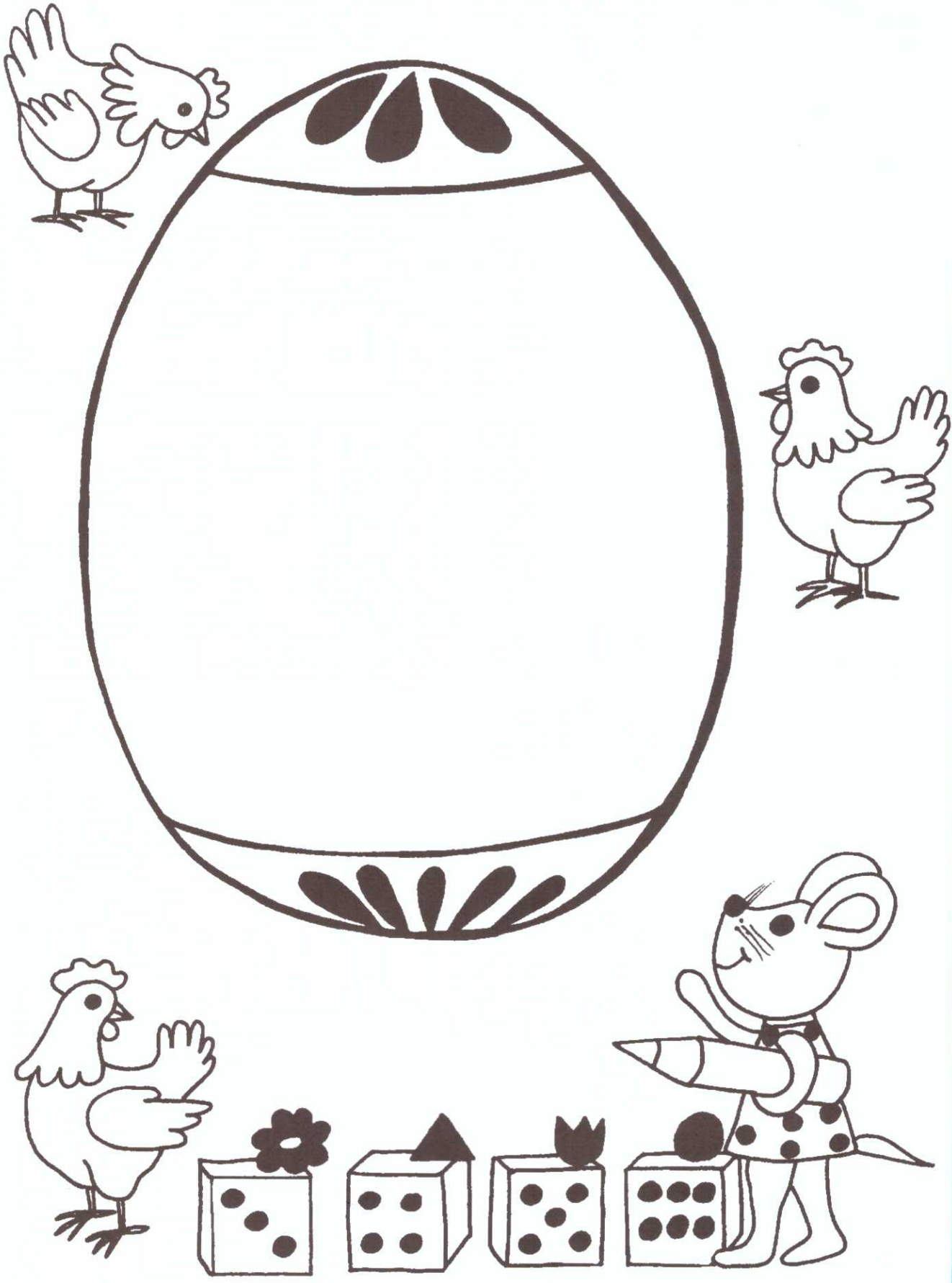

Dieťa v obore do 10 vytvára skupinu predpísaných predmetov s určitým počtom.

ČÍSELNÉ OPERÁCIE

Dieťa rieši úlohy pomocou určovania počtu, kde sa pridáva, odoberá.

+ 1	SPOČÍTAJ	- 1
	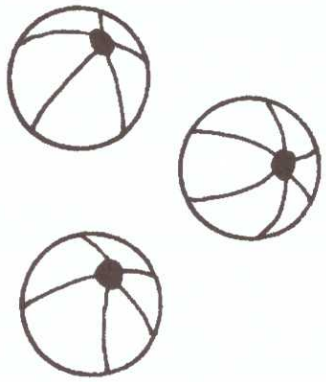	
	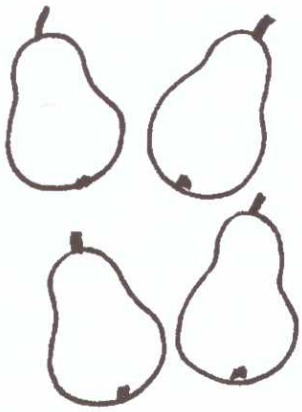	
	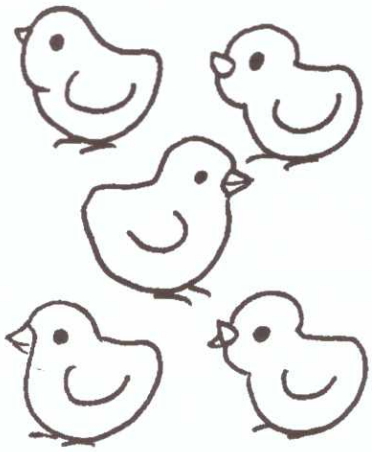	

Prezri si obrázky v strednom stĺpci a spočítaj ich. Na ľavú stranu nakresli o 1 predmet VIAC a na pravú o 1 predmet MENEJ.

ČÍSELNÉ OPERÁCIE

Dieťa pomocou určovania počtu rieši kontextové úlohy, kde sa pridáva.

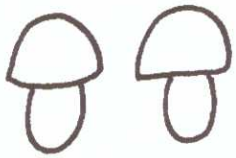	+	=	6
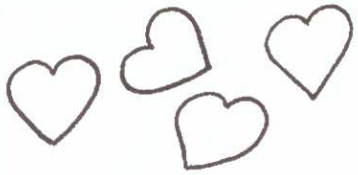	+	=	7
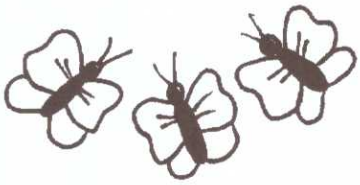	+	=	5
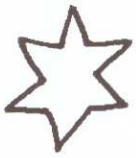	+	=	3
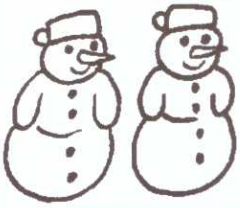	+	=	4
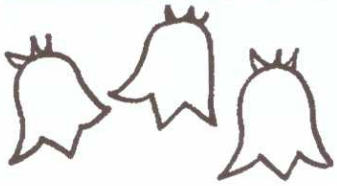	+	=	8
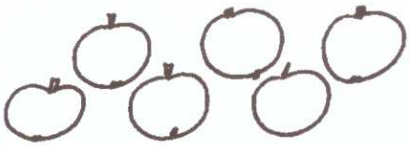	+	=	10
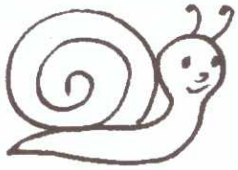	+	=	2

22 Spočítaj nakreslené predmety a dokresli predmety do počtu vyznačeného na pravej strane.

LOGIKA

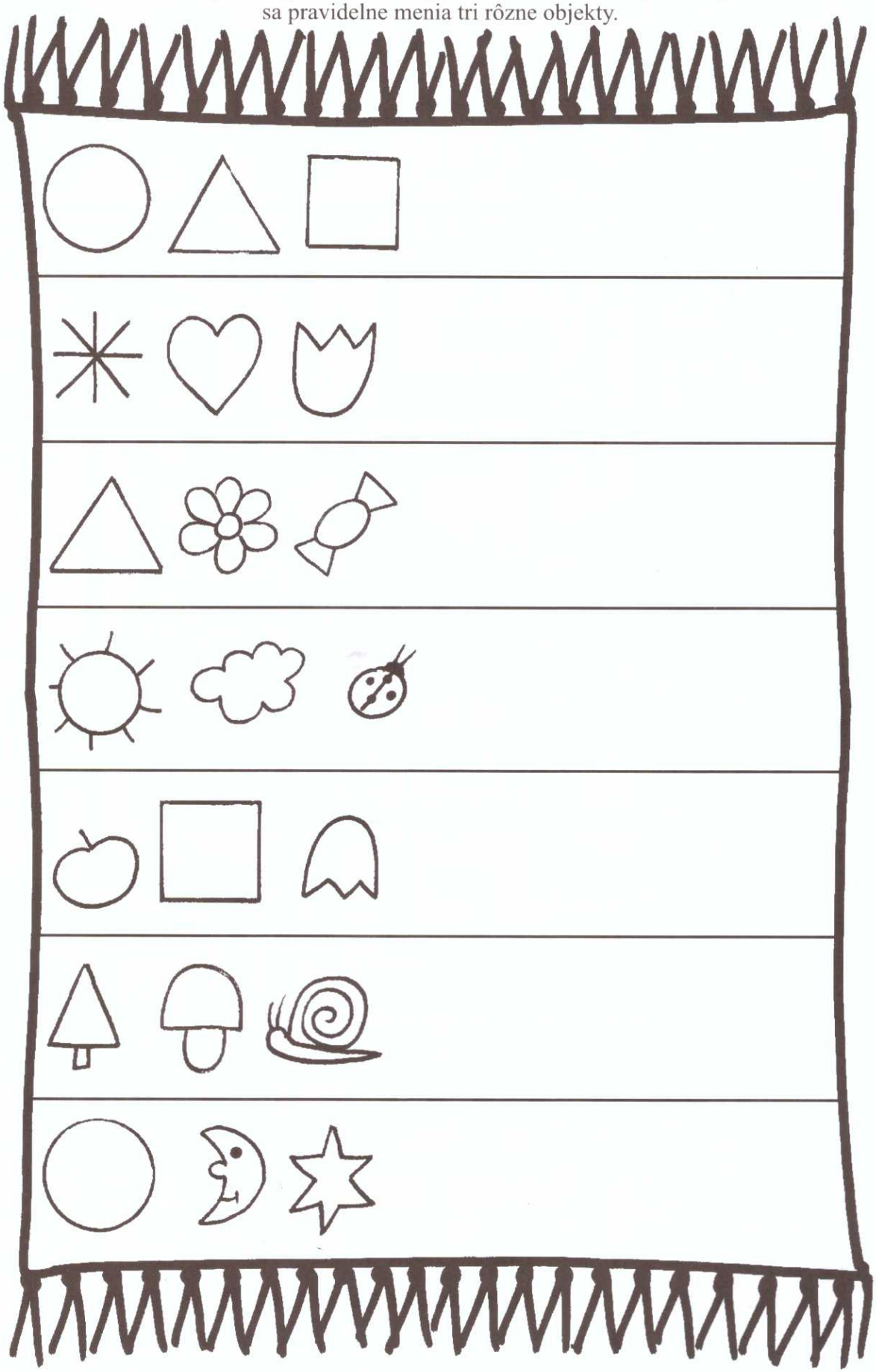

Dieťa pokračuje v nakreslenej postupnosti obrázkov, v ktorej sa pravidelne menia tri rôzne objekty.

Pokračuj kresbou v danej postupnosti a vytváraj koberec.

GEOMETRIA A MERANIE

Dieťa identifikuje cesty v obrazci - bludisku.

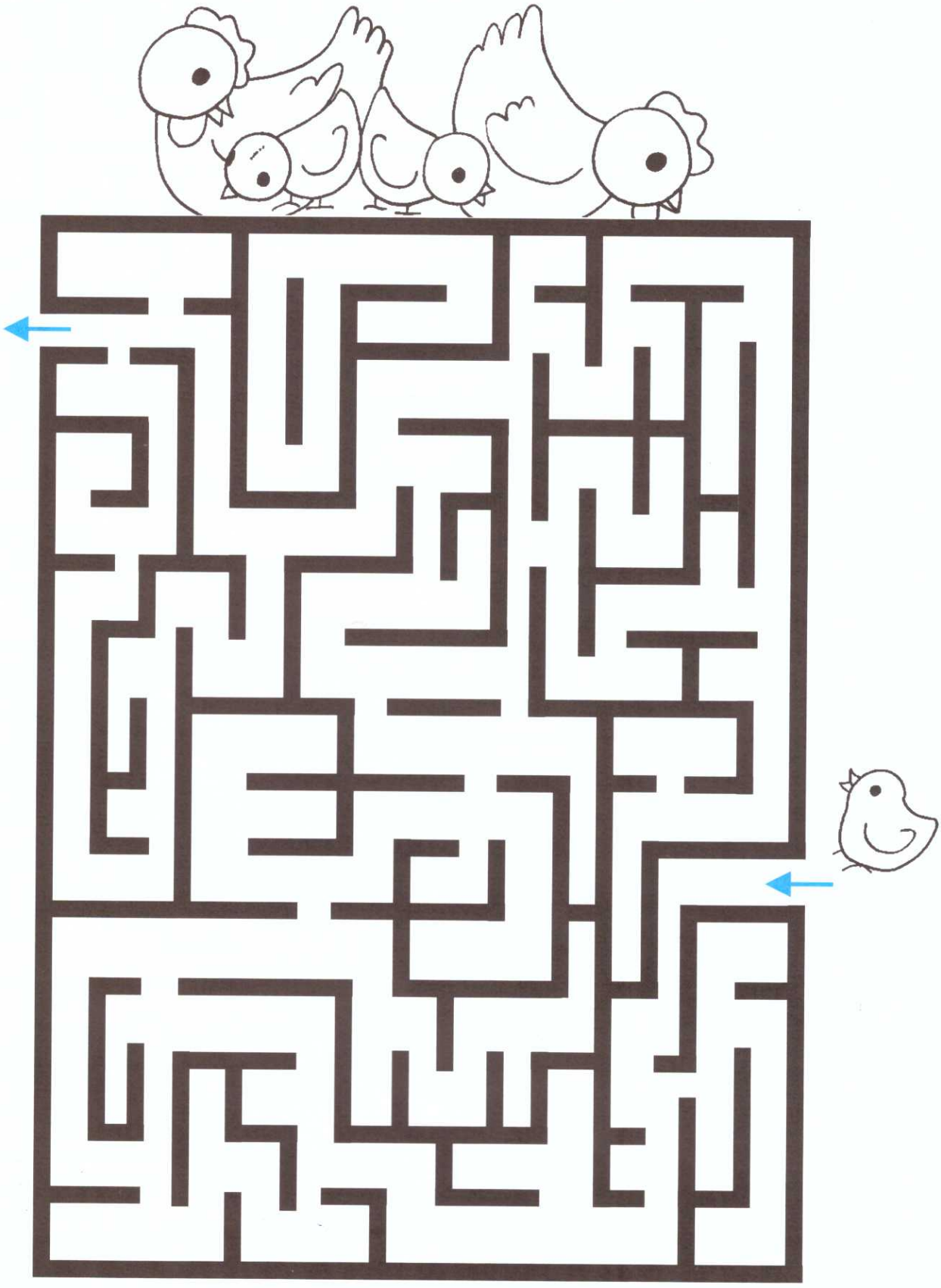

24 Pomôž nájsť kuriatku cestu k mamičke sliepočke a farebne ju vyznač. Obrázok si môžeš vyfarbiť.

ČÍSLA A VZŤAHY

Dieťa v obore od 1 do 10 počíta predmety.

6

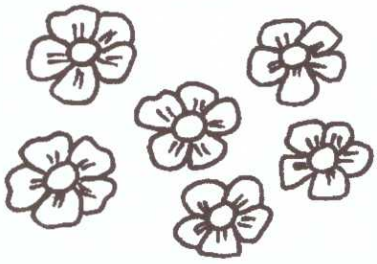

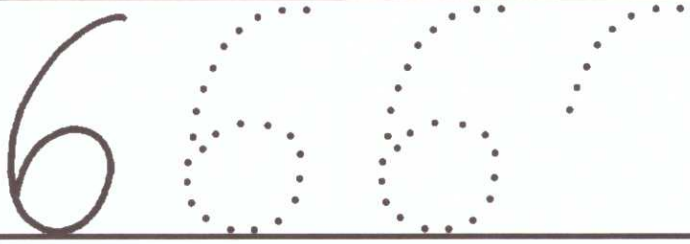

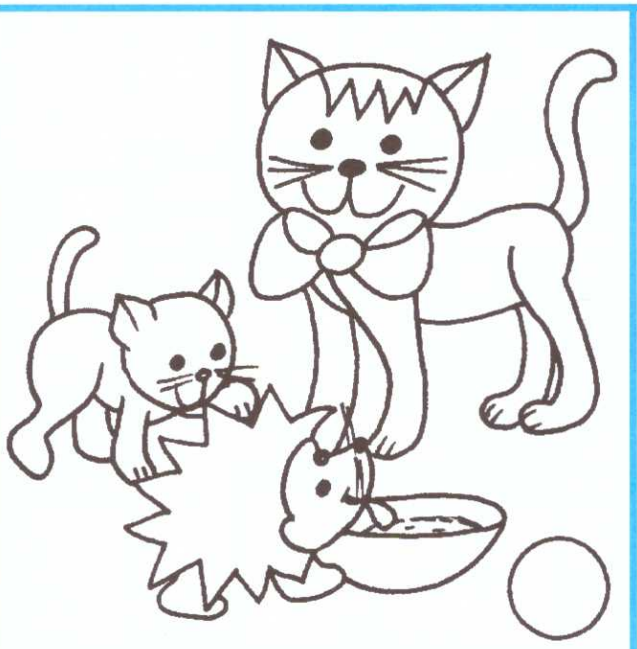

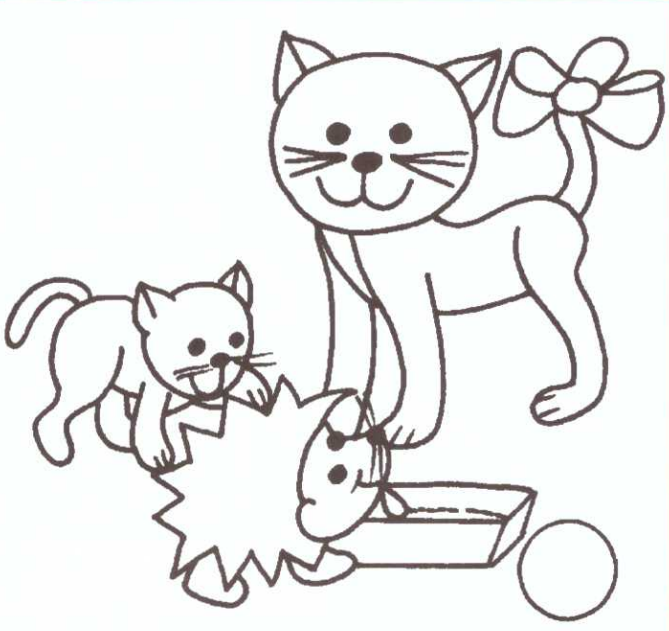

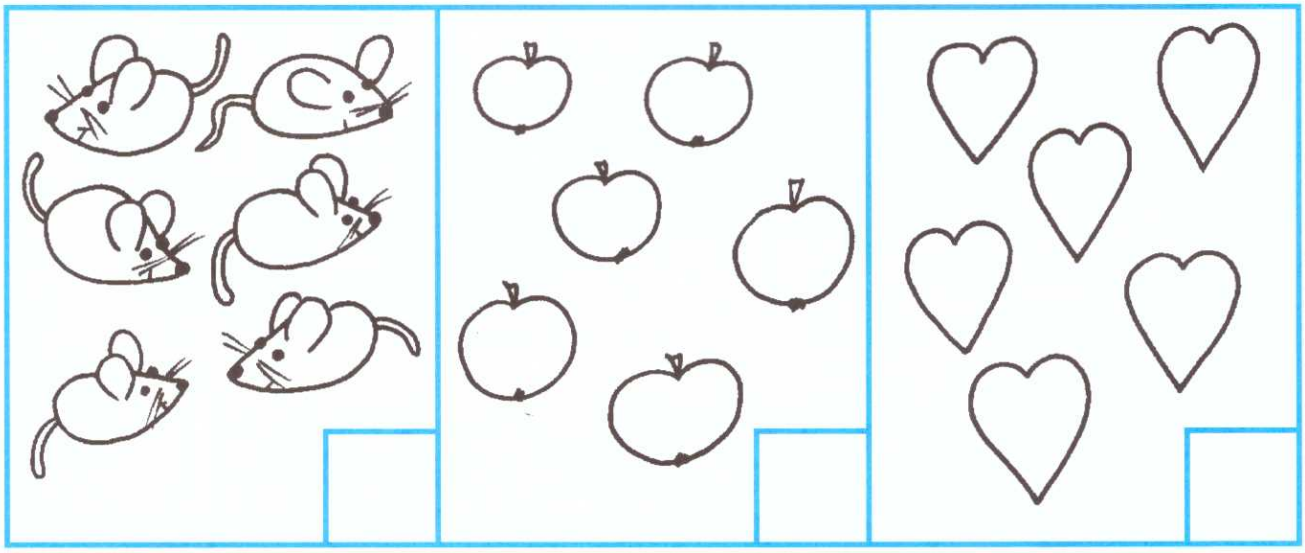

Spočítaj kvety. Pokús sa nakresliť číslicu 6. Porovnaj obrázky a na pravom nájdi 6 chýb. Ľavý obrázok si vyfarbi. Spočítaj myšky, jablčka a srdiečka a výsledok zapíš do okienka.

ČÍSLA A VZŤAHY

Dieťa rozumie a menuje čísla od 1 do 5 a pracuje podľa pokynov.

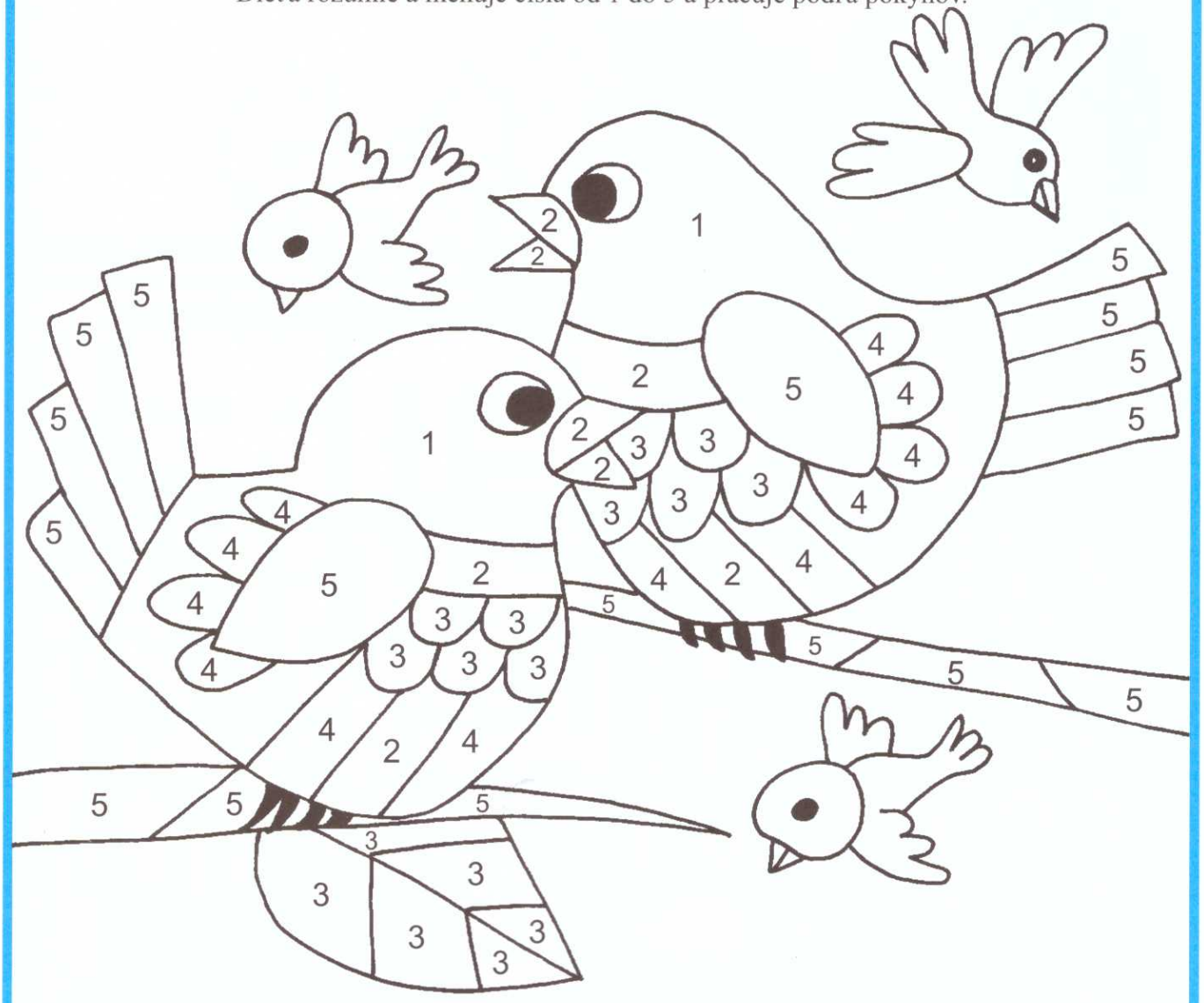

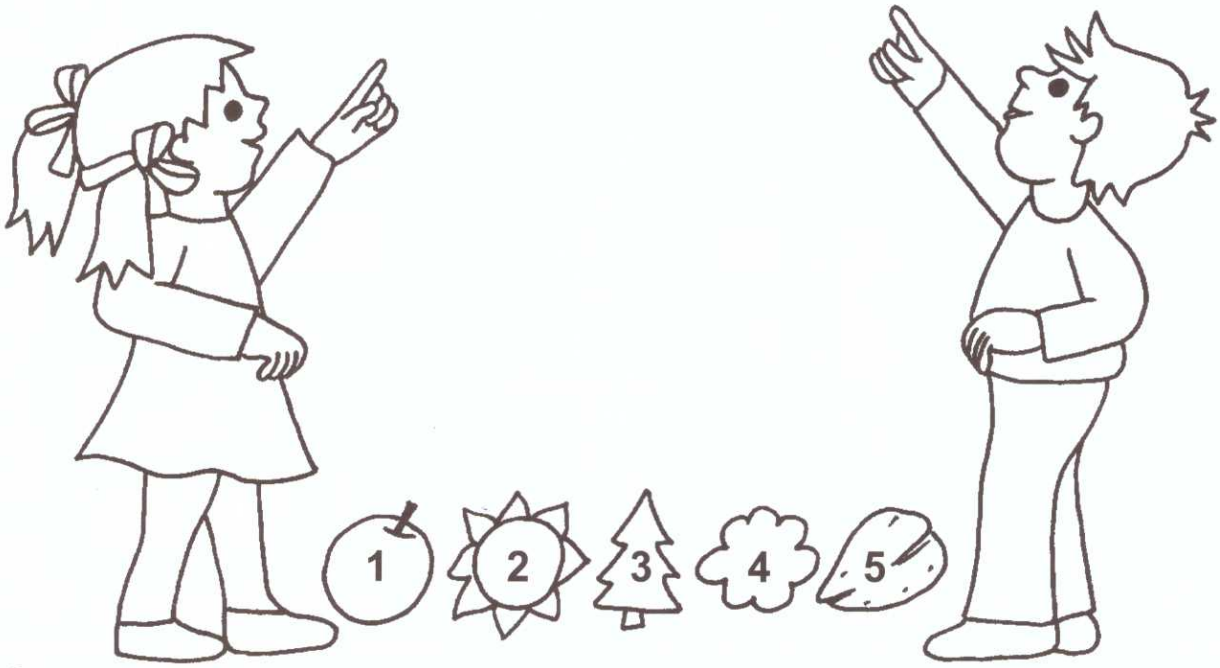

 Podľa znakov predmetov urči farbu a tou istou farbou vyfarbi danú časť vtáčika.

GEOMETRIA A MERANIE

Dieťa sa na základe pokynov dokáže pohybovať v štvorcovej sieti.

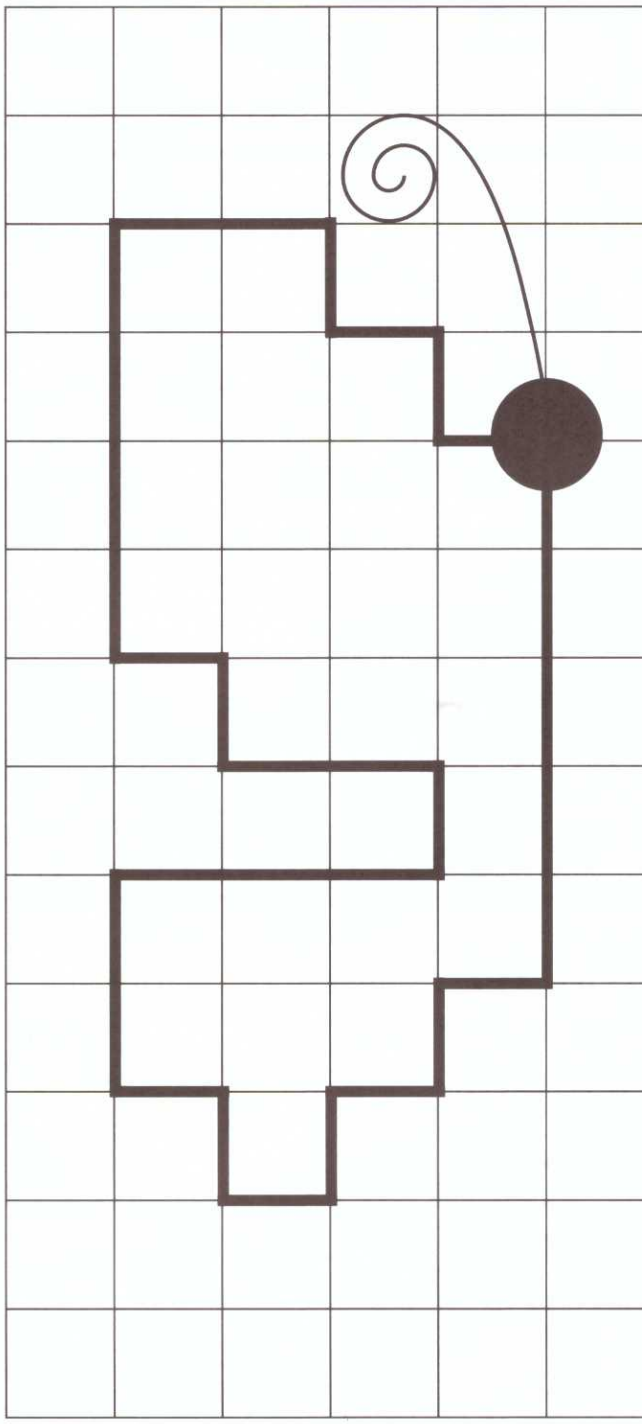

Dokresli druhú polovicu motýľa v štvorcovej sieti. Pracuj podľa pokynov dospelého. Ak ti to ide, vyskúšaj dokresliť motýľa sám.

ČÍSELNÉ OPERÁCIE

Dieťa pomocou určovania počtu rieši kontextové úlohy s jednou operáciou - ODOBERÁ.

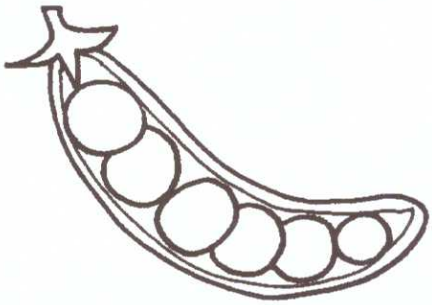

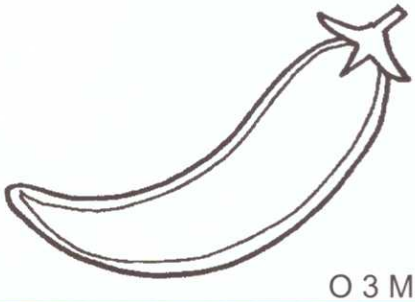

O 3 MENEJ

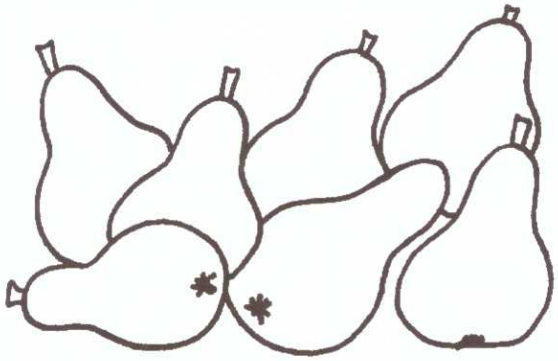

O 4 MENEJ

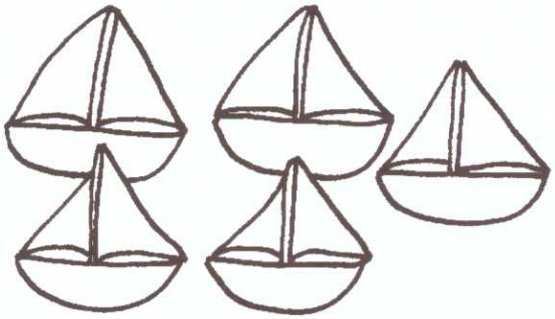

O 2 MENEJ

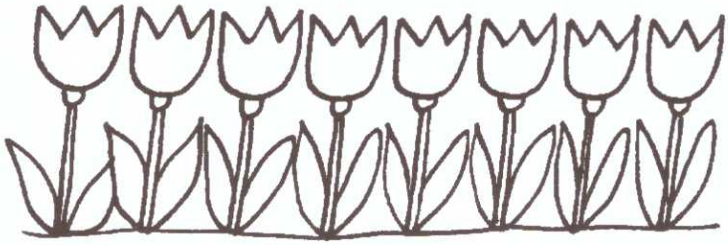

O 3 MENEJ

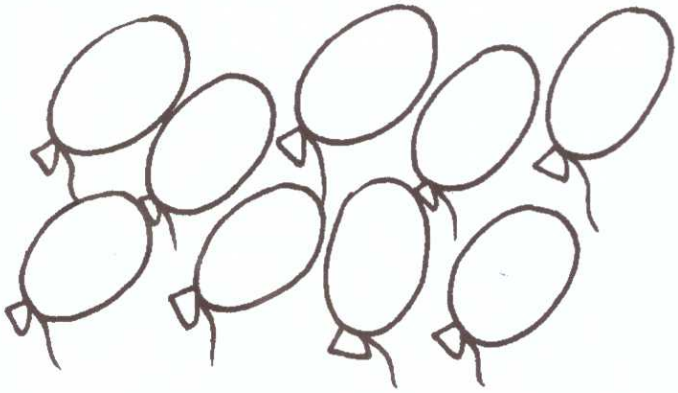

O 5 MENEJ

Na ľavej strane spočítaj predmety. Na pravej strane dokresli predmety podľa pokynov dospelého. Obrázky si môžeš vyfarbiť.

ČÍSELNÉ PREDSTAVY

Dieťa v obore do 10 určuje počítaním po jednom počet objektov v skupine.

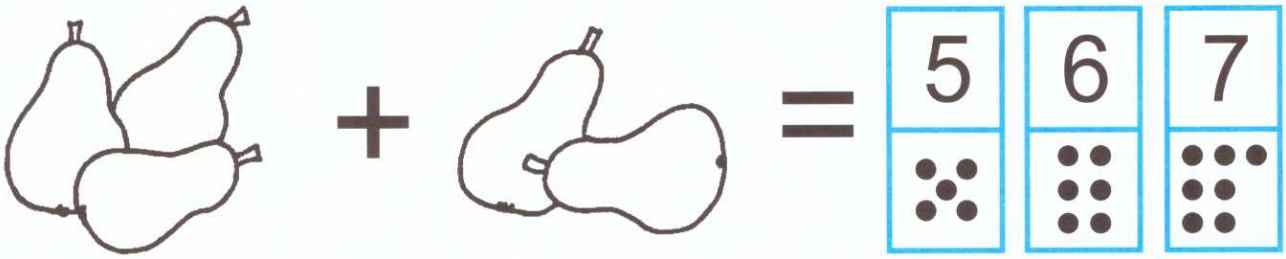

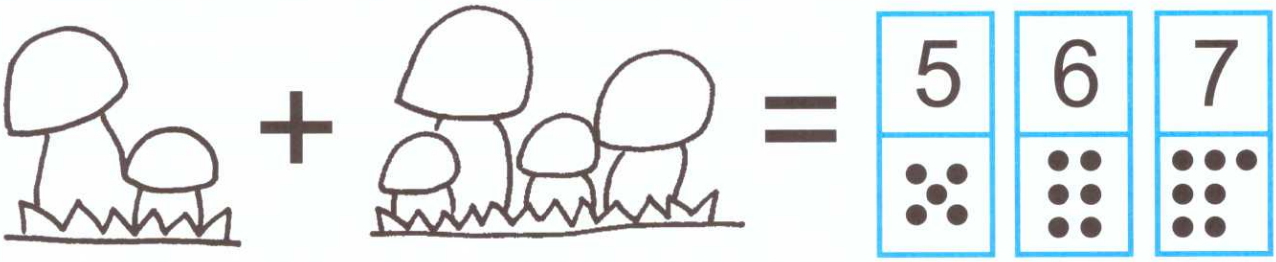

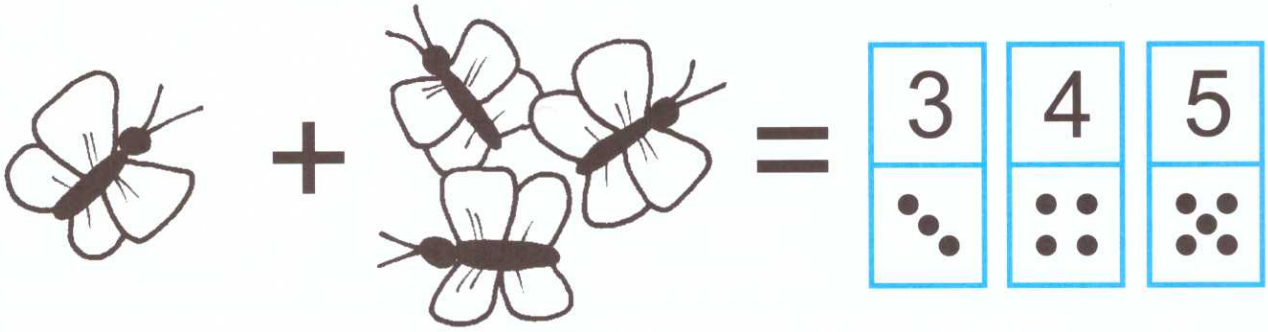

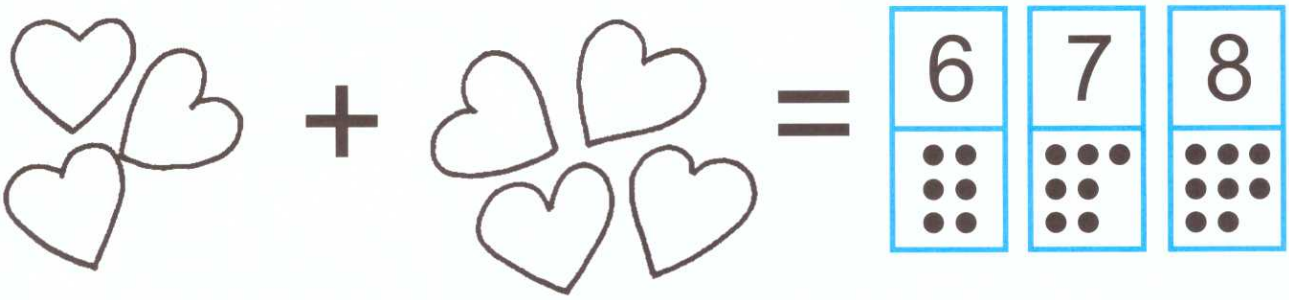

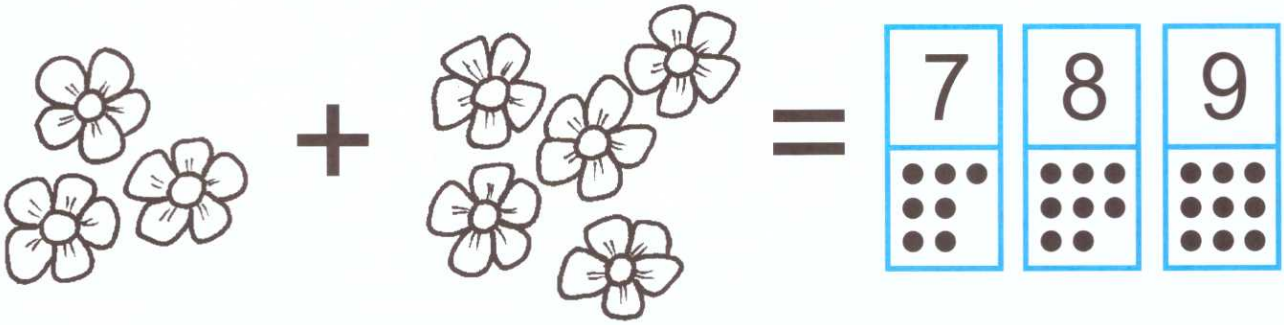

Spočítaj predmety a farebne vyznač správny počet.

LOGIKA

Dieťa pokračuje vo vytvorenej postupnosti predmetov.

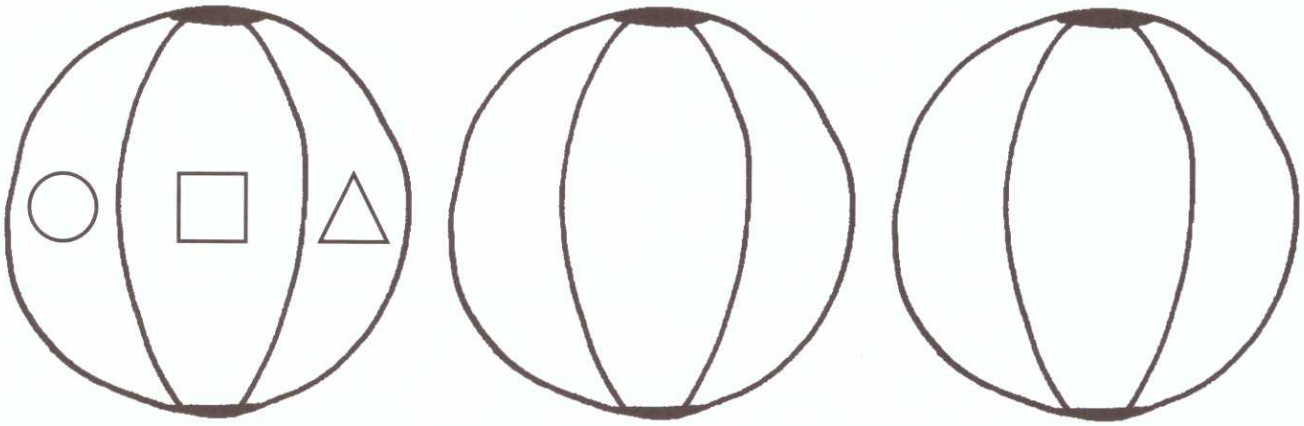

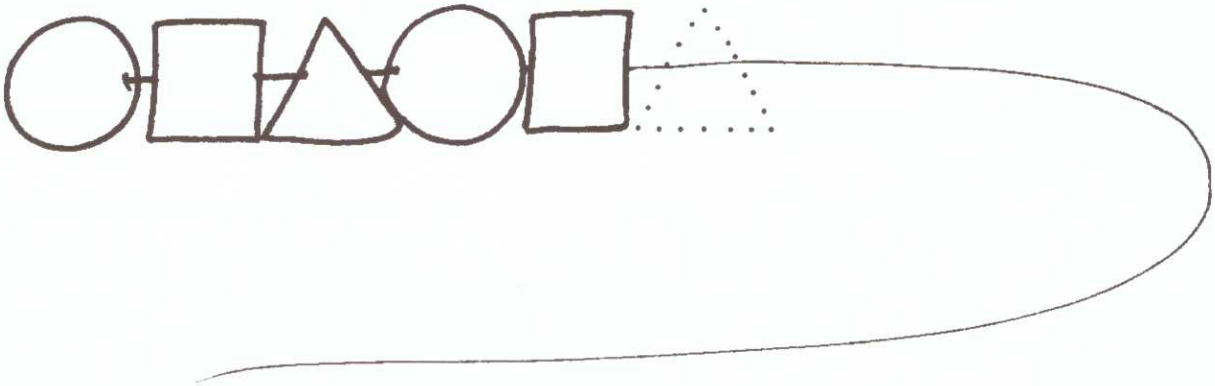

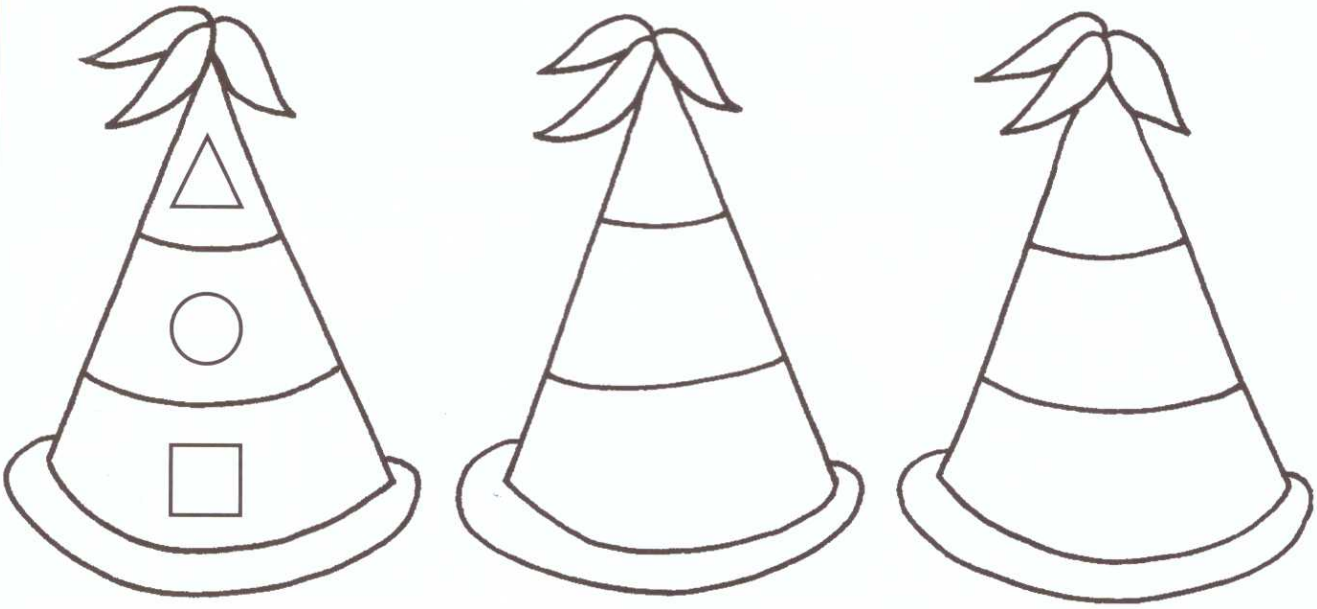

Na šnúrku dokresli korále. Dodrž pravidelnosť vzoru. Vyfarbi obrázky podľa pokynov dospelého:
○ - červená, △ - zelená, □ - modrá.

10

ČÍSLA A VZŤAHY

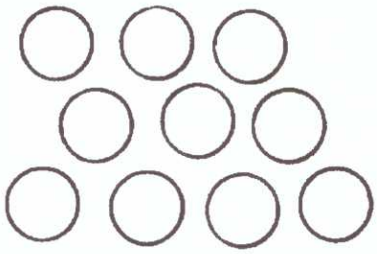

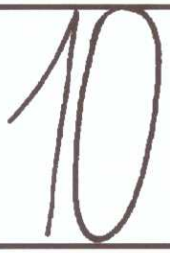

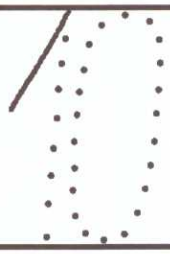

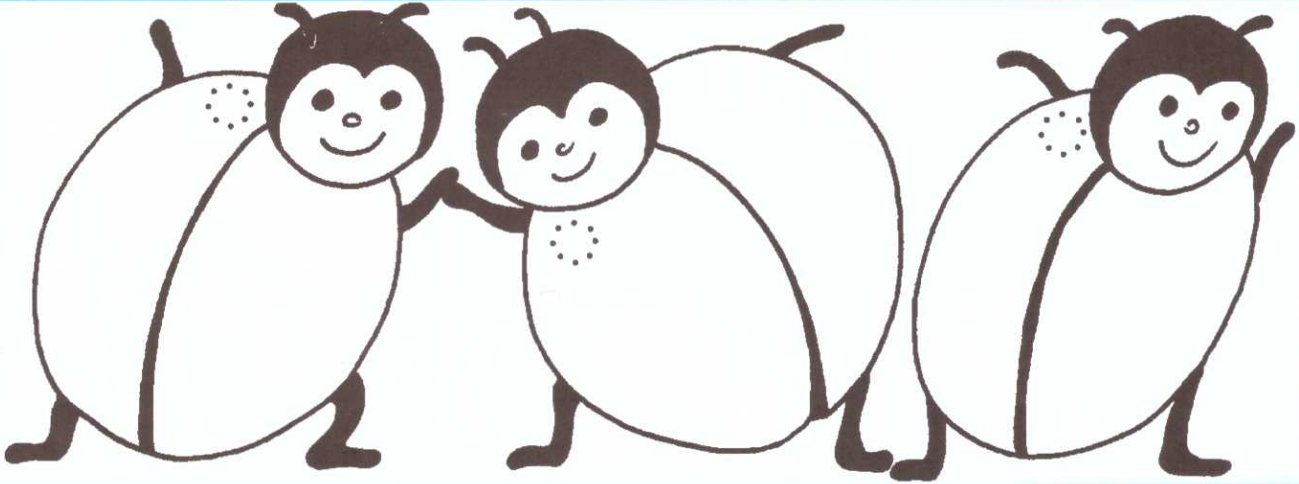

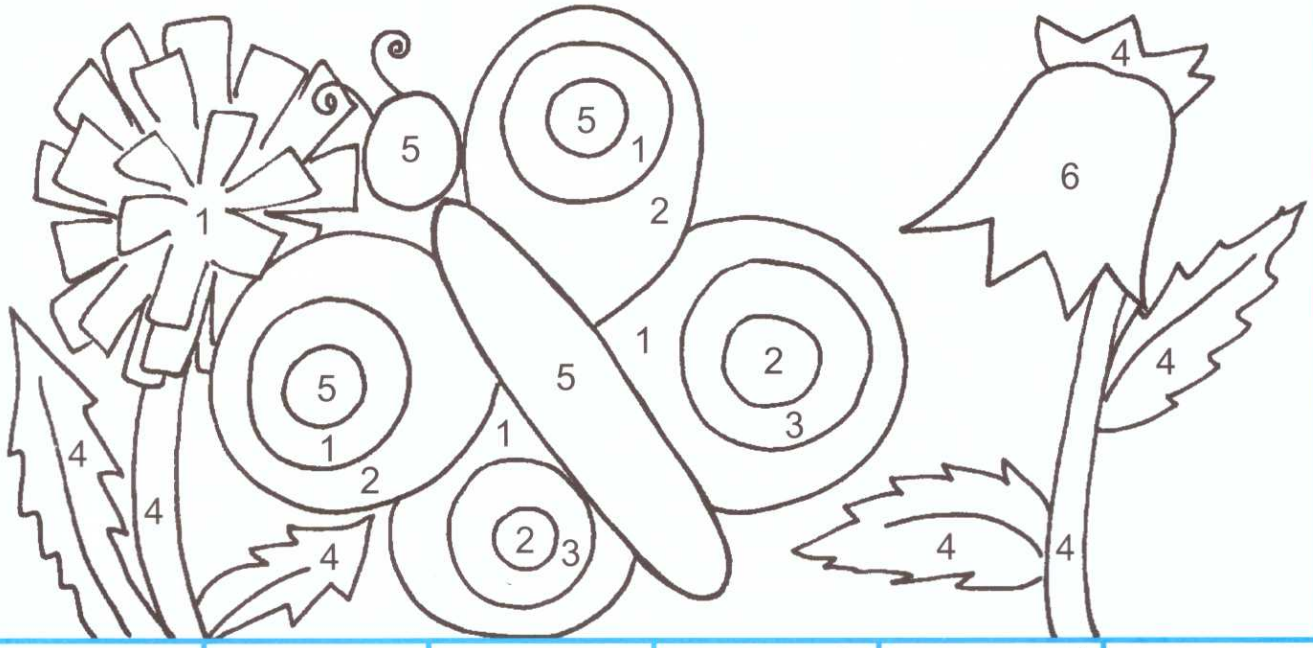

Dieťa v obore od 1 do 10 počíta predmety.

1 ŽLTÁ	**2** ČERVENÁ	**3** MODRÁ	**4** ZELENÁ	**5** ČIERNA	**6** FIALOVÁ

Spočítaj guľky. Pokús sa nakresliť číslicu 10. Lienkam nakresli po 10 bodiek. Obrázok vyfarbi podľa pokynov.

ČÍSELNÉ PREDSTAVY

Dieťa v obore do 10 určuje počítaním po jednom počet objektov v skupine.

3

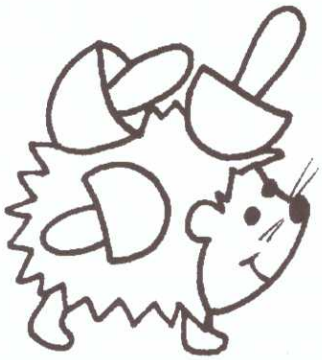

4

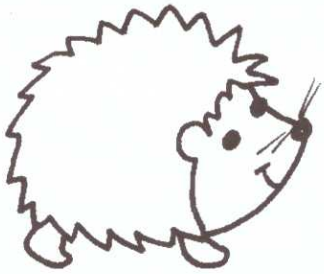

5

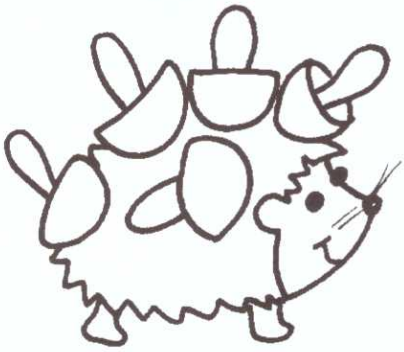

5

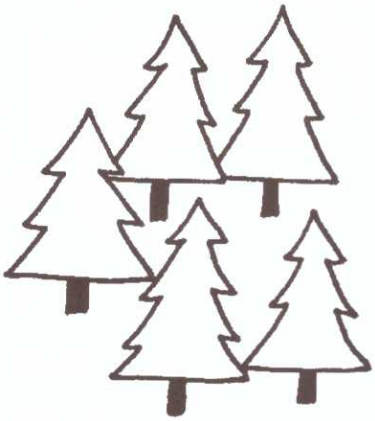

6

7

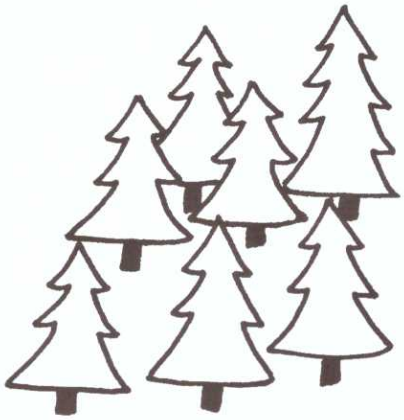

7

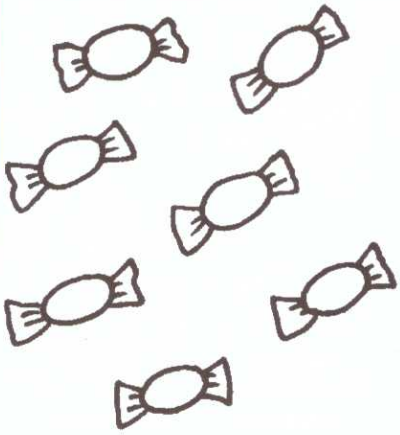

8

9

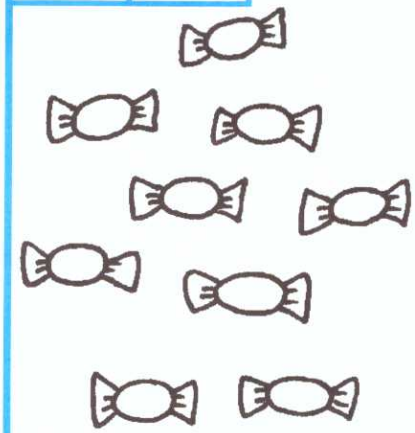

32 Spočítaj predmety v skupine a do stredného radu dokresli daný počet predmetov, ktorý zobrazuje kocka.